СЕРИЯ "МАТЕМАТИКА"

ЦИФРЫ

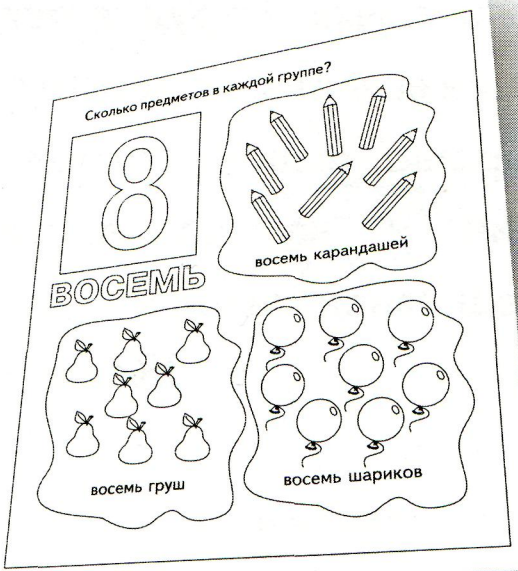

Уважаемые взрослые!

Как вызвать у ребенка - дошкольника интерес к математике?

В этом вам помогут книжки нашей математической серии.

Выполняя задания, ребенок познакомится с цифрами, научится соотносить цифру и количество предметов, освоит написание цифр.

Если малыш затрудняется, обязательно объясните задание ещё раз, помогите в выполнении.

Хорошо, если вы сможете закрепить полученные знания и на дополнительных занятиях и в повседневной жизни.

Желаем удачи!

Сколько грибов в корзинке, сколько яблок в тарелке, сколько цветов в вазе.

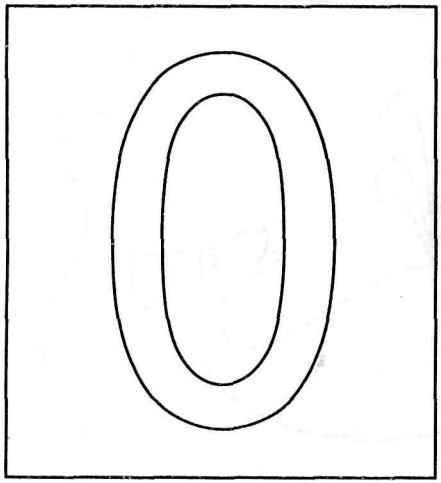

НОЛЬ

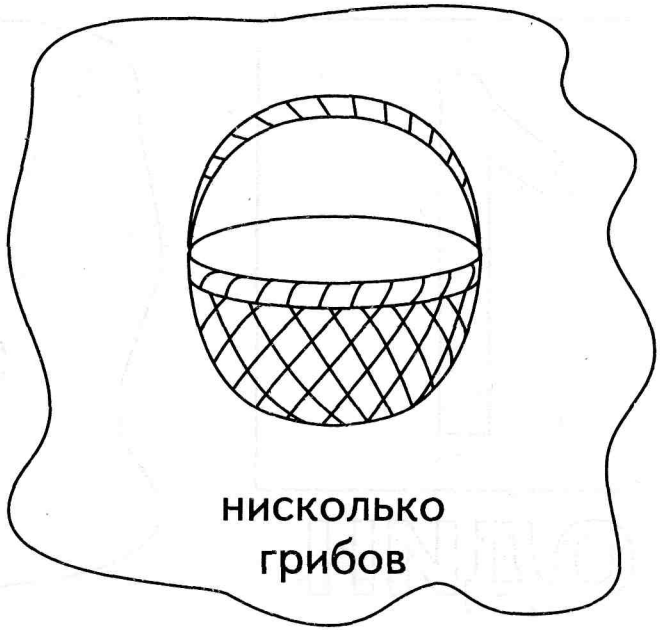

нисколько грибов

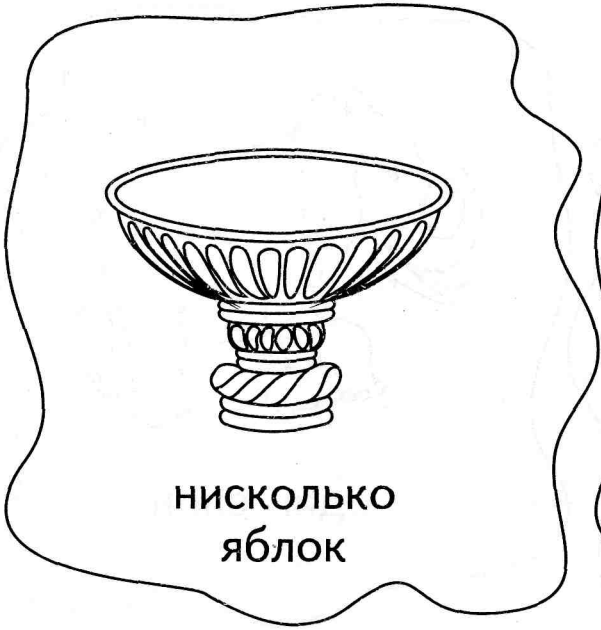

нисколько яблок

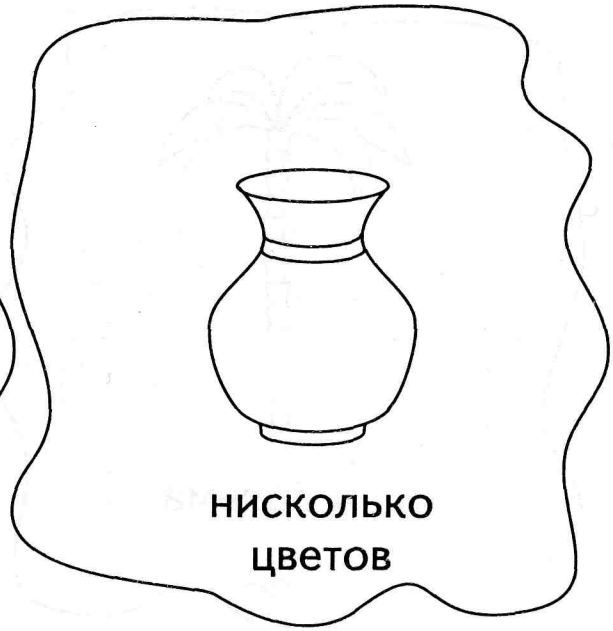

нисколько цветов

Сколько предметов в каждой группе?

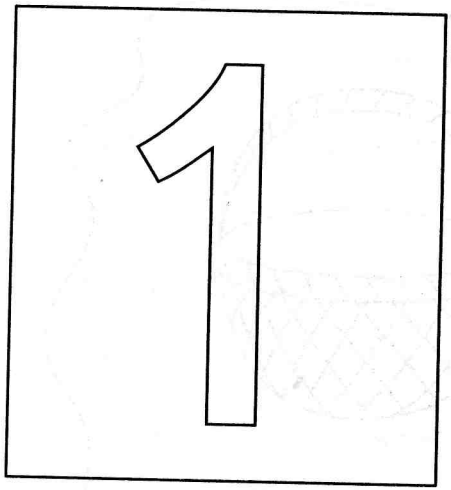

ОДИН

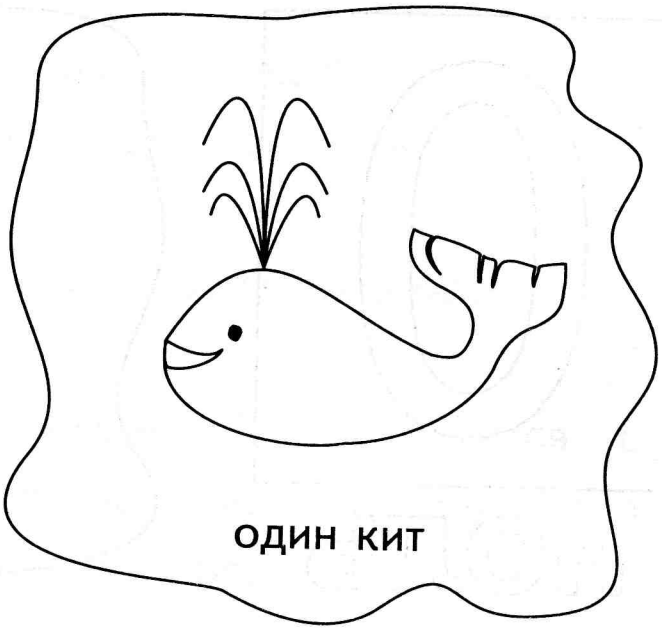

один кит

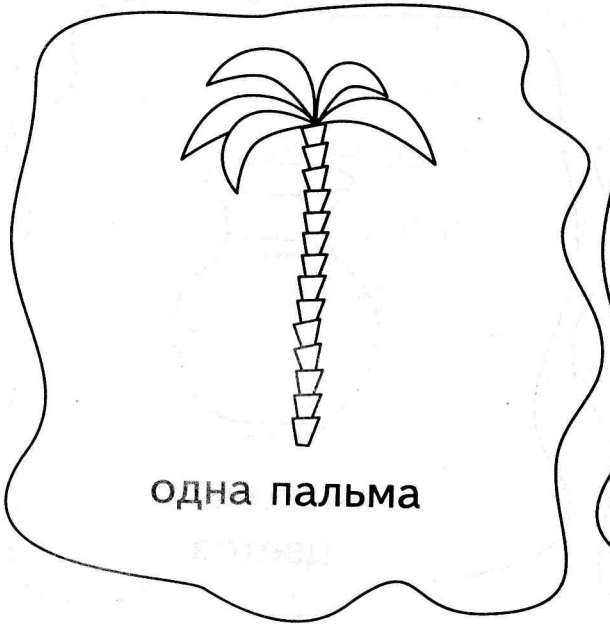

одна пальма

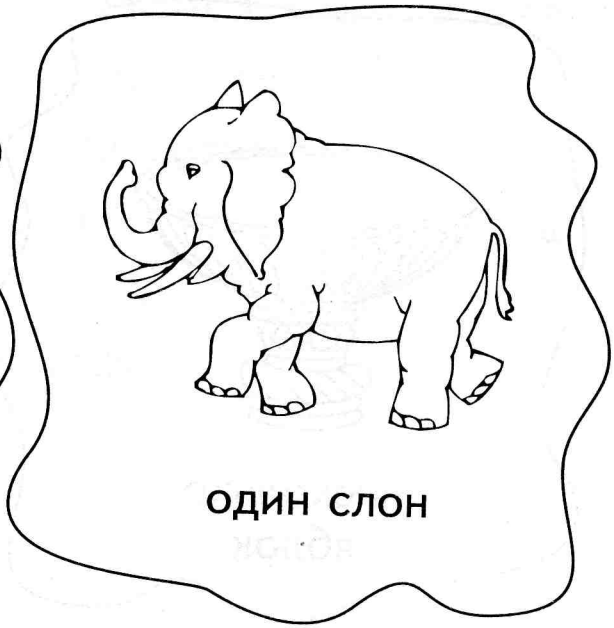

один слон

Найди на рисунке все цифры 1.

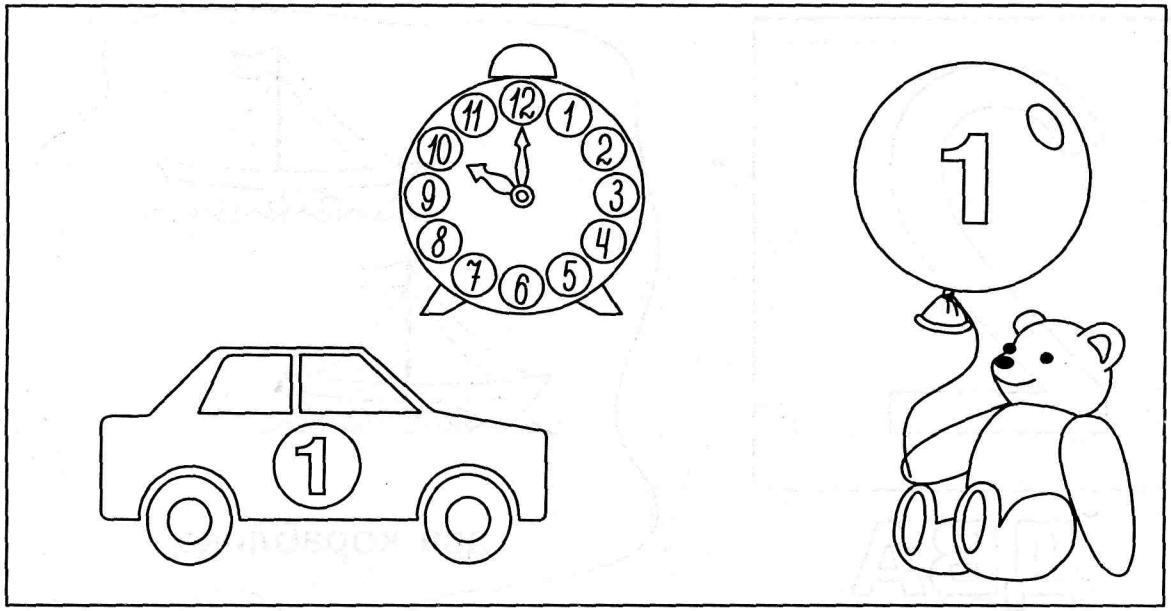

Покажи только те домики, у которых один этаж.

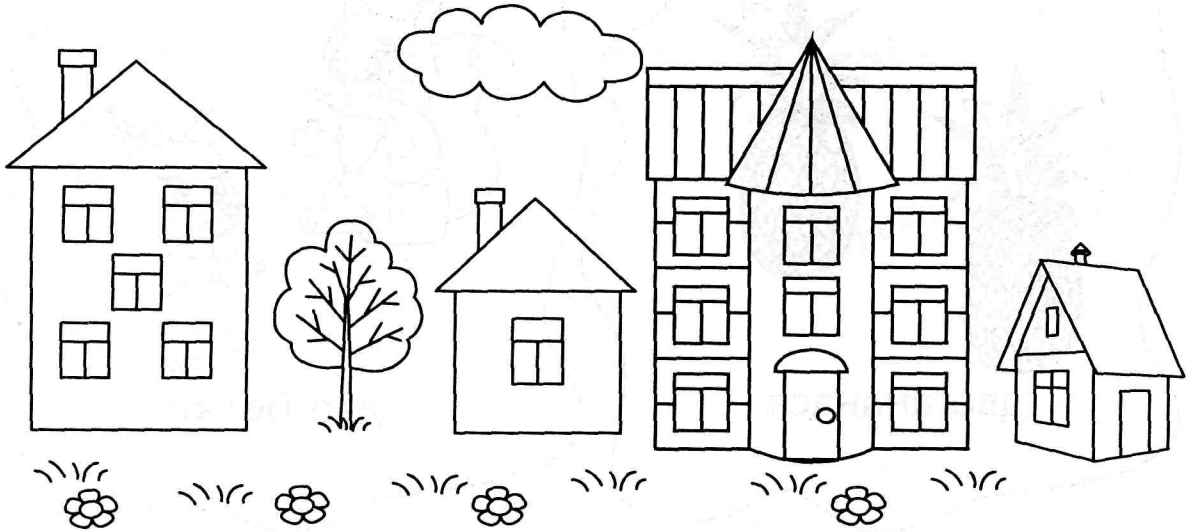

Сколько предметов в каждой группе?

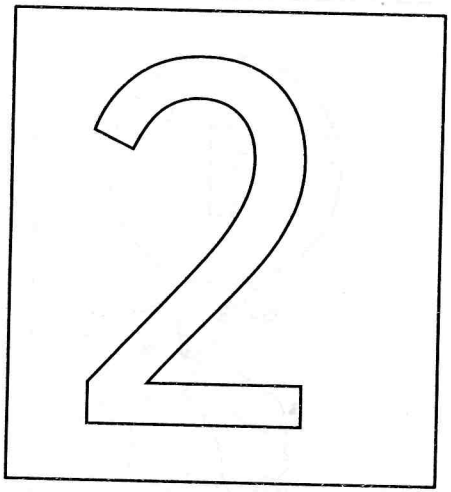

ДВА

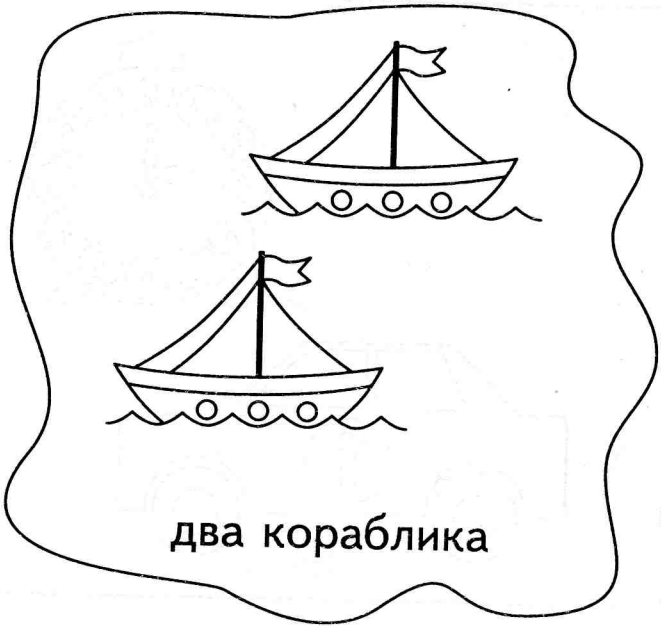

два кораблика

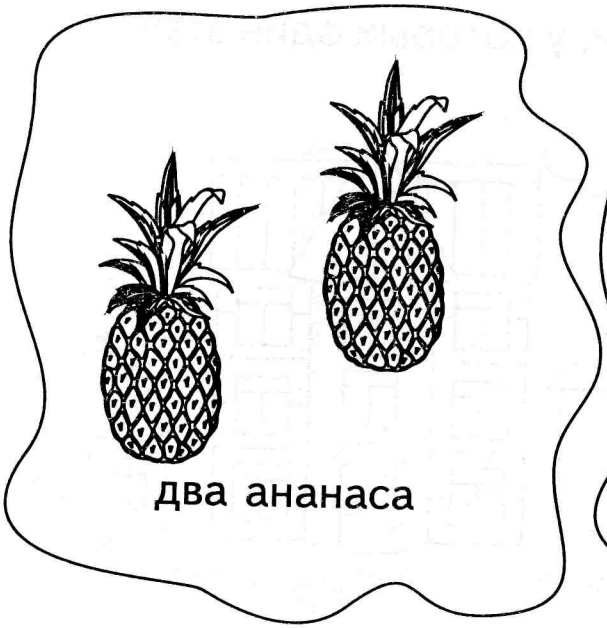

два ананаса

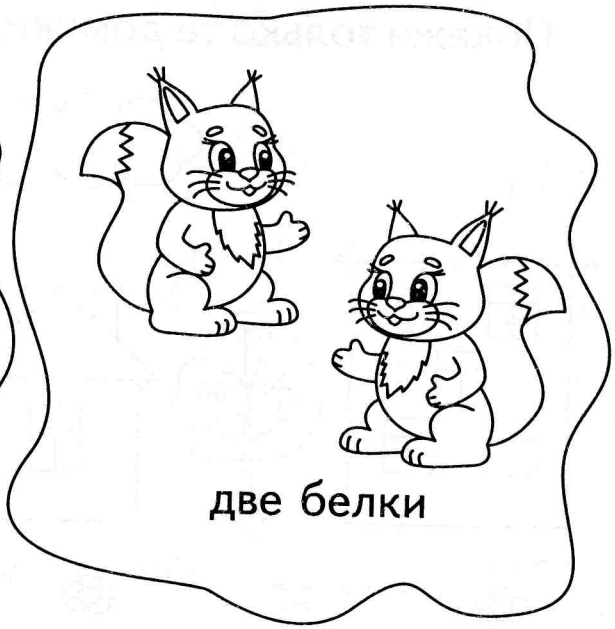

две белки

Найди на рисунке все цифры 2 и все предметы, которых по два.

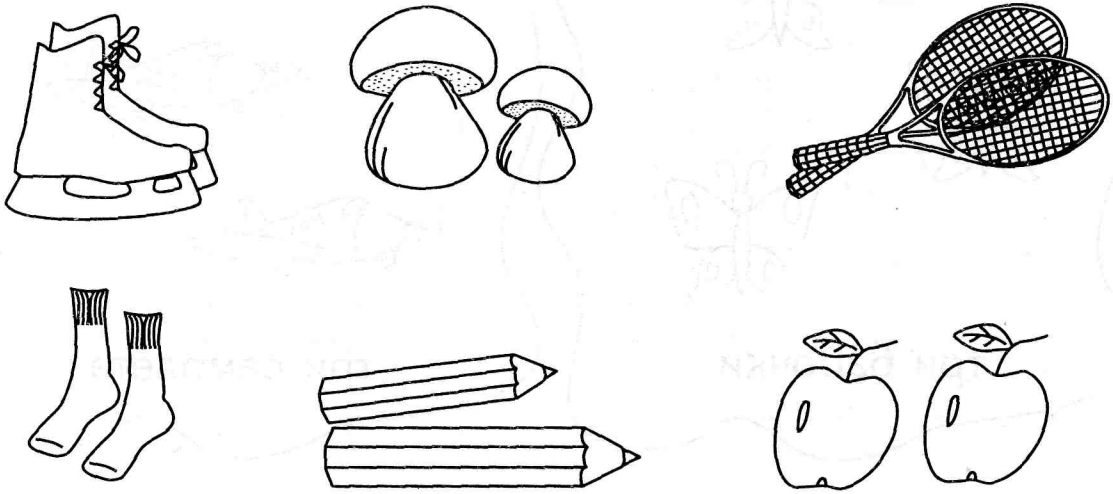

Покажи предметы, которых всегда по два.

Сколько предметов в каждой группе?

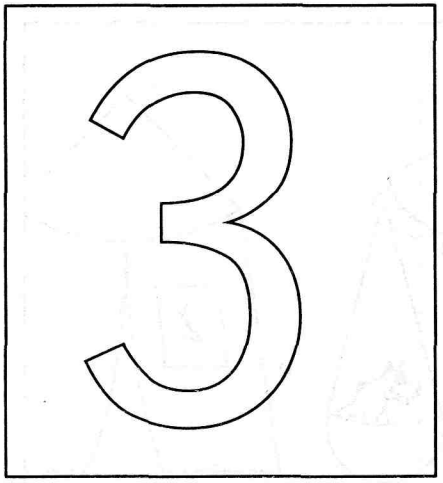

ТРИ

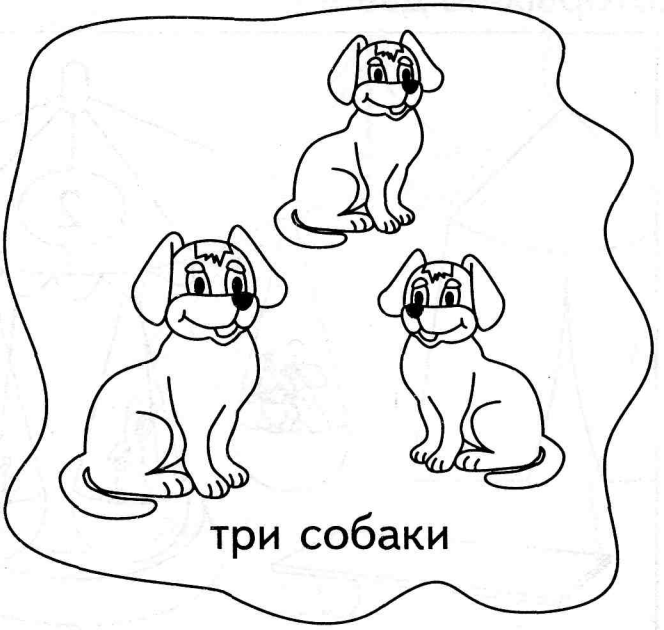

три собаки

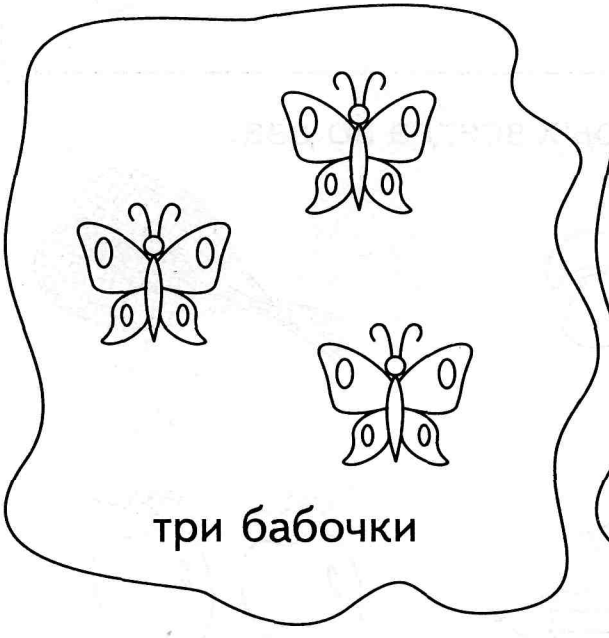

три бабочки

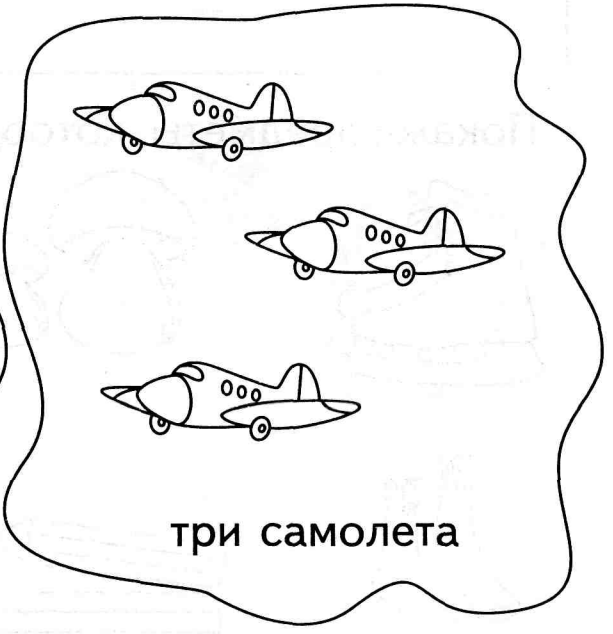

три самолета

Найди на рисунке все цифры 3 и все предметы, которых по три.

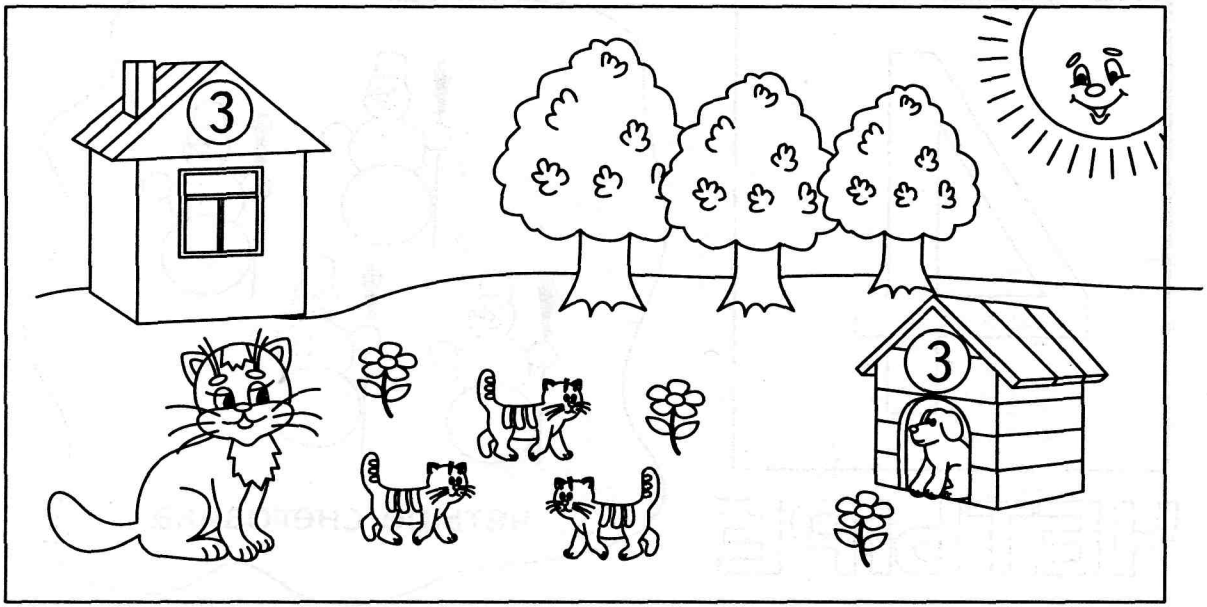

Помоги пчелке прилететь в улей под номером 3.

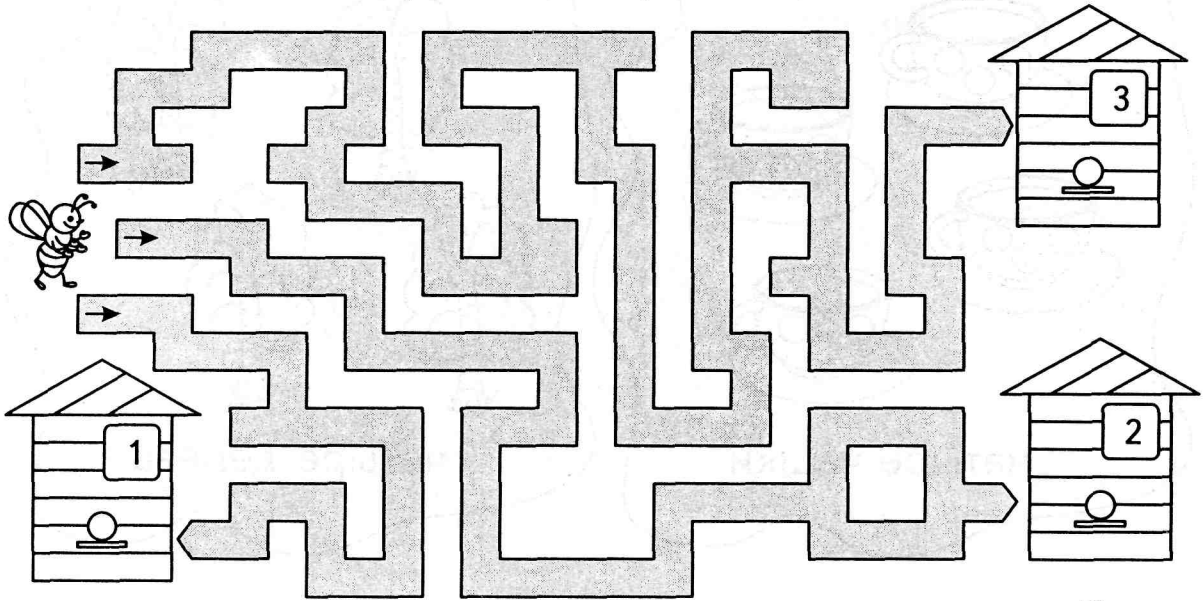

Сколько предметов в каждой группе?

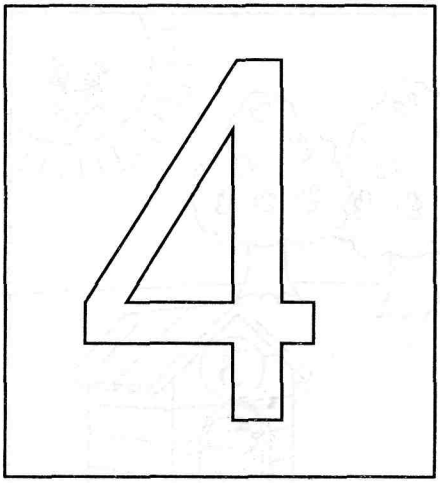

ЧЕТЫРЕ

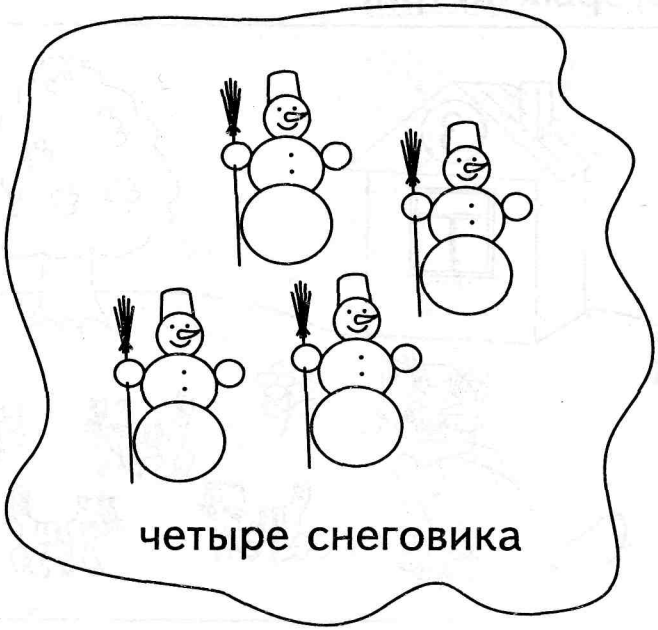

четыре снеговика

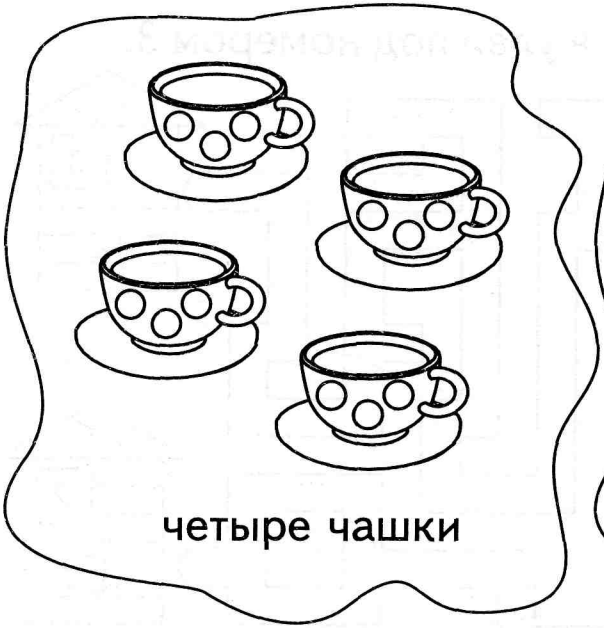

четыре чашки

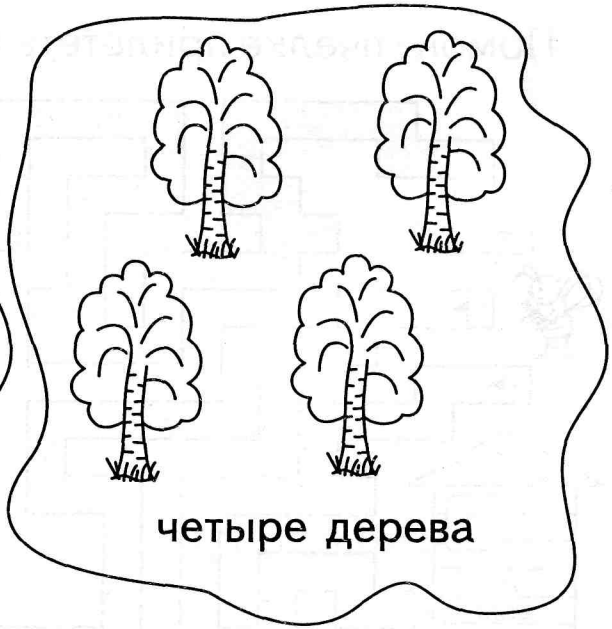

четыре дерева

Найди все цифры 4 и все предметы, которых по четыре.

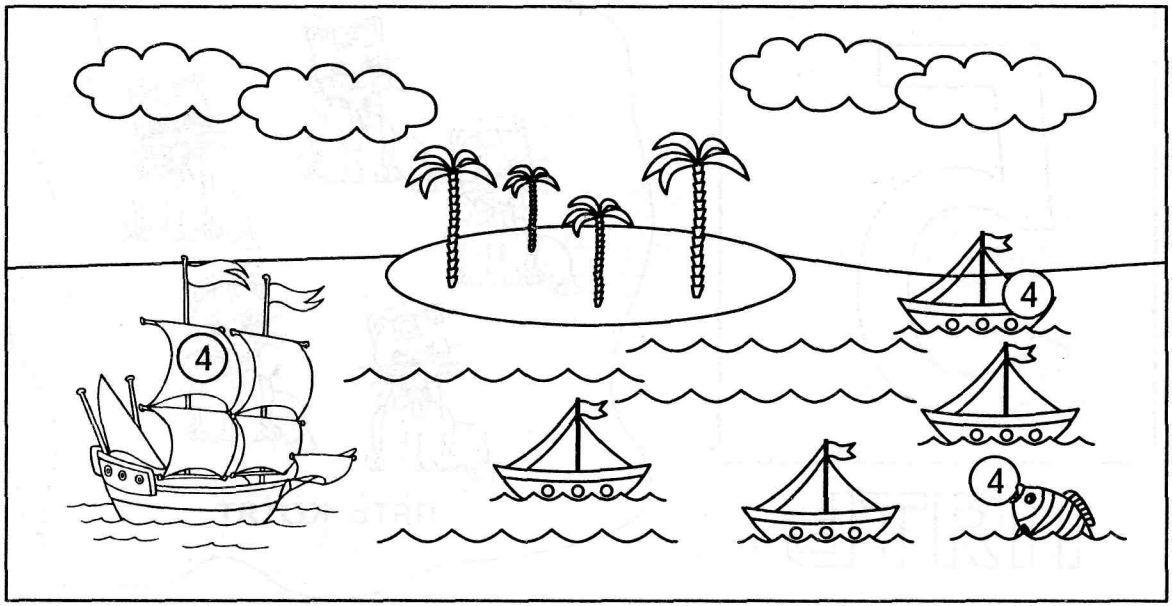

Расставь матрешки по росту от самой маленькой до самой большой. Напиши цифры по порядку.

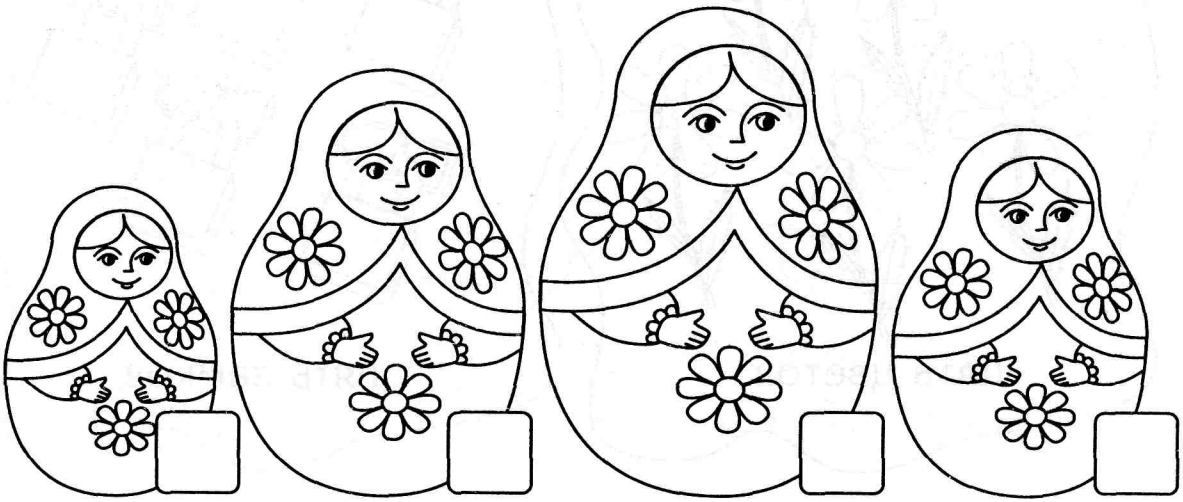

Сколько предметов в каждой группе?

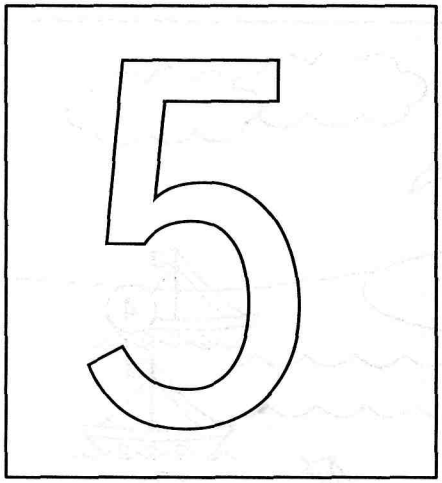

ПЯТЬ

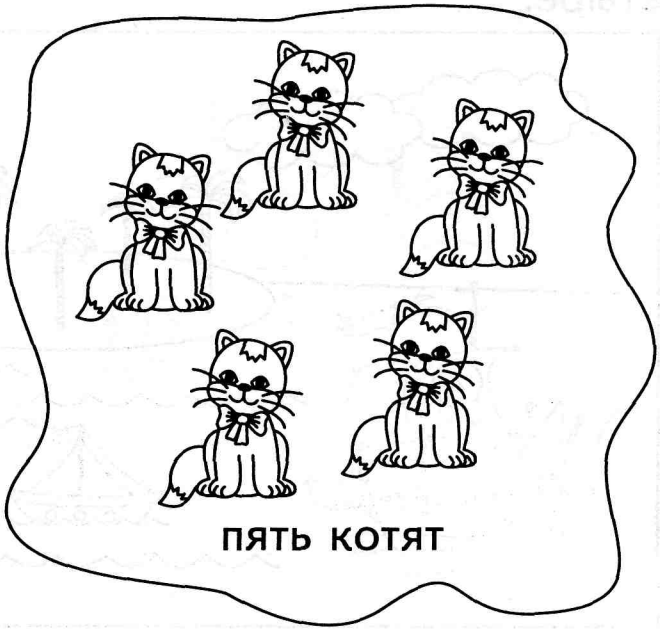

пять котят

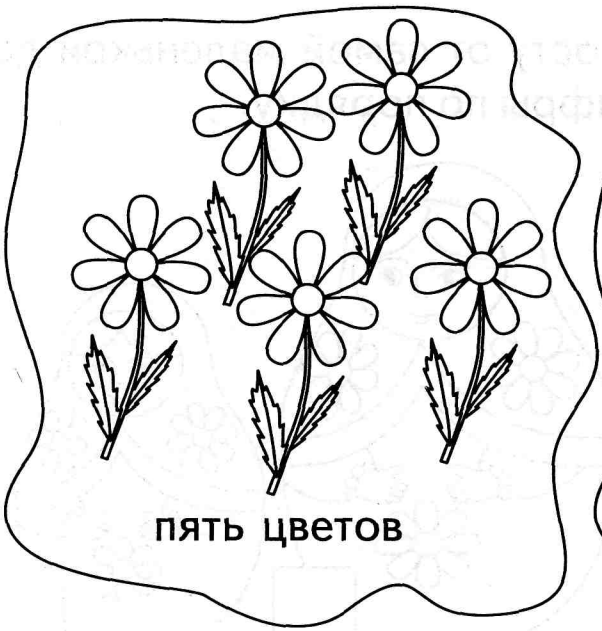

пять цветов

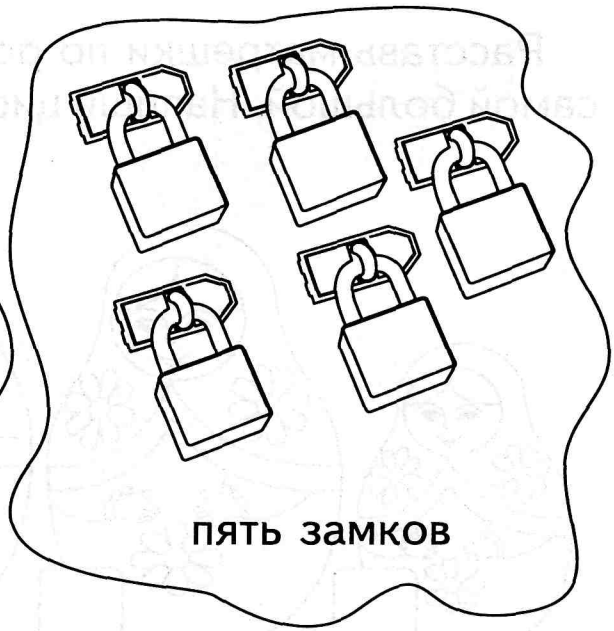

пять замков

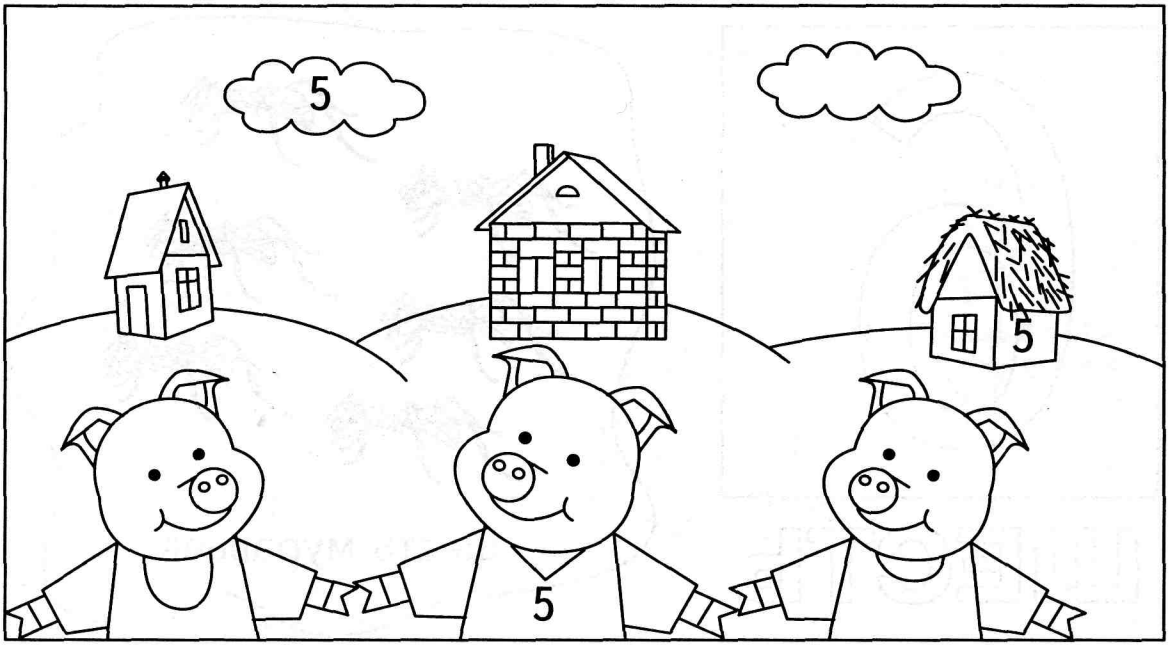

Найди на рисунке все цифры 5.

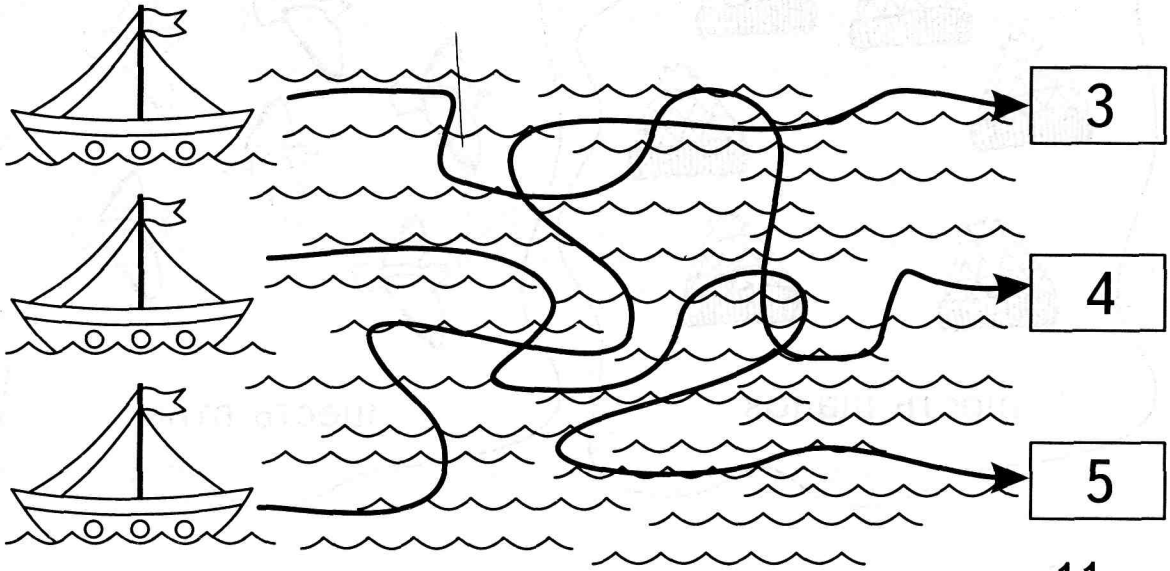

Какой кораблик причалит к пристани под цифрой 5?

Сколько предметов в каждой группе?

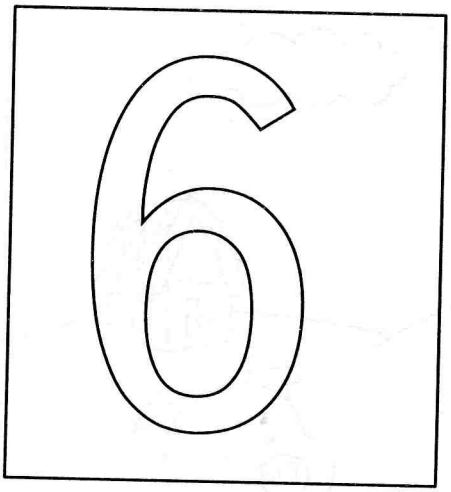

ШЕСТЬ

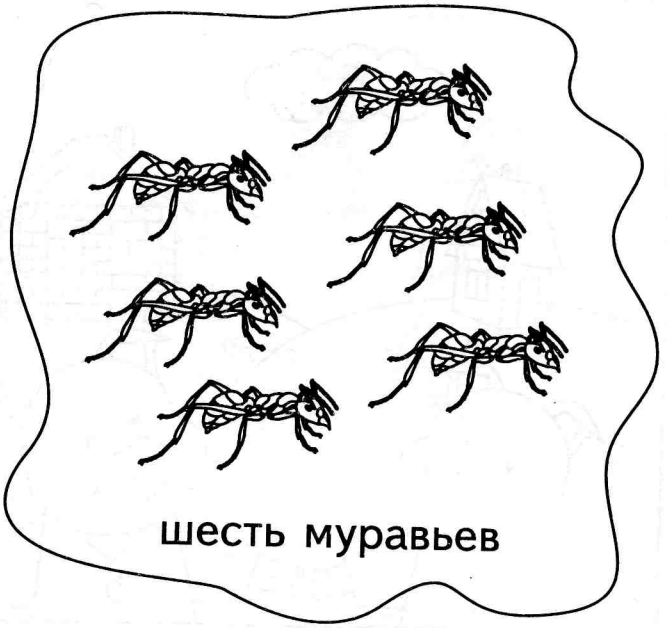

шесть муравьев

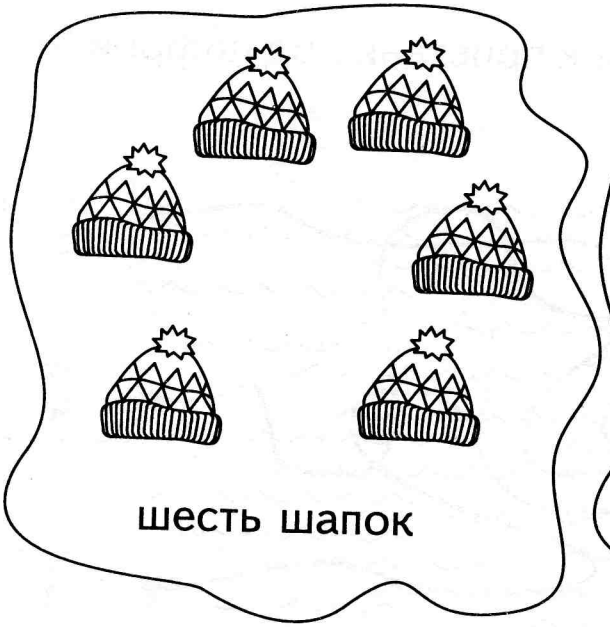

шесть шапок

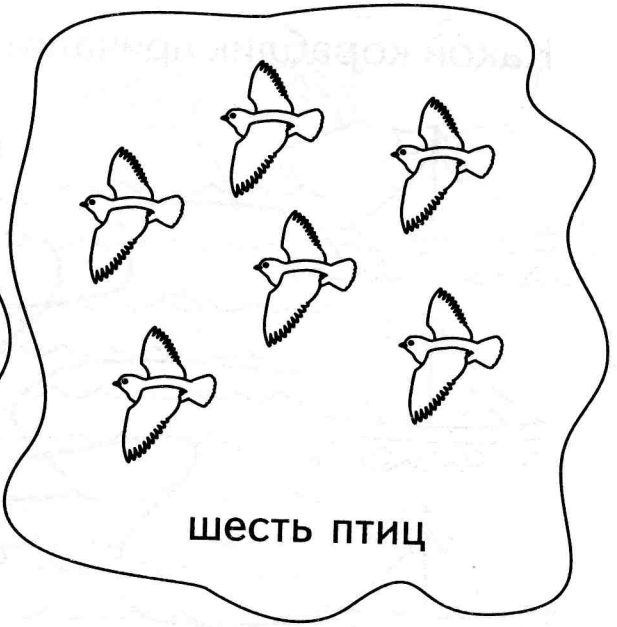

шесть птиц

Найди на рисунке все цифры 6 и все предметы, которых по шесть.

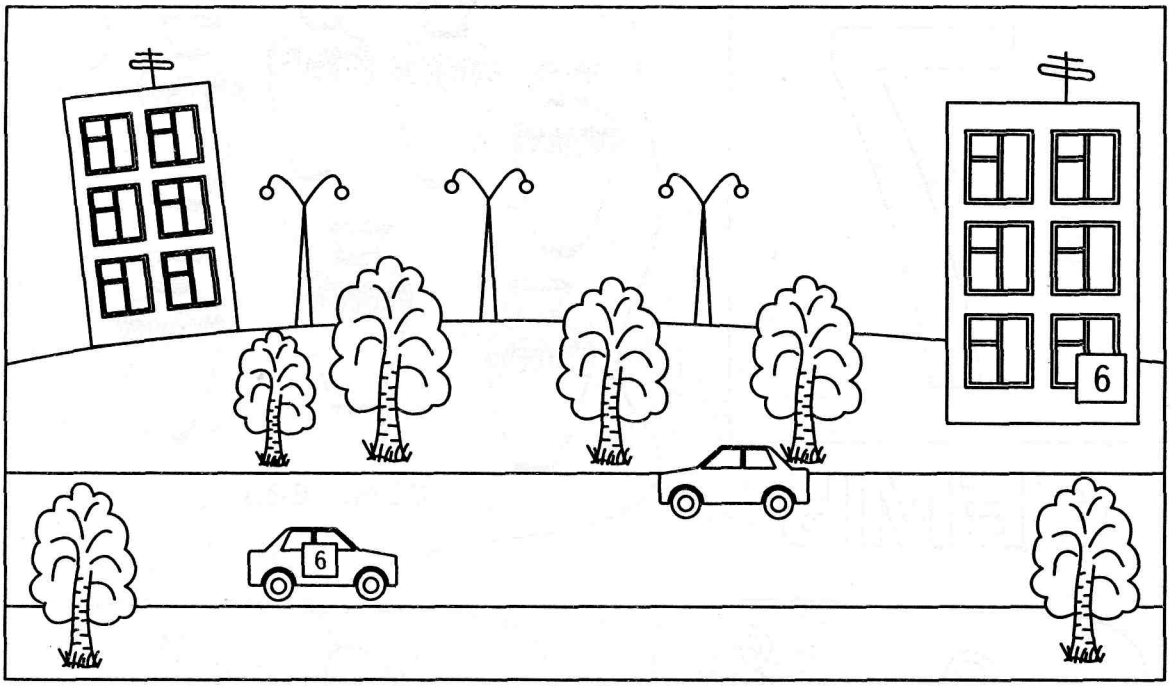

Найди коробку, в которой шесть карандашей. Напиши, по сколько карандашей в каждой коробке.

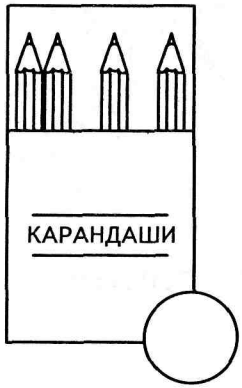

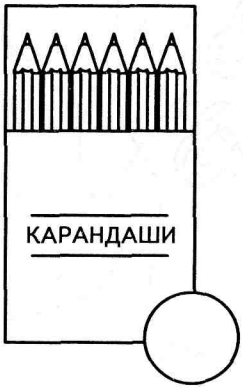

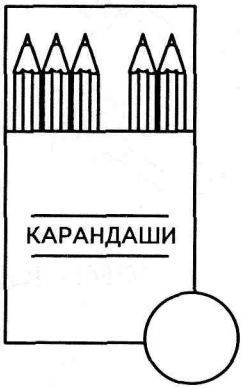

Сколько предметов в каждой группе?

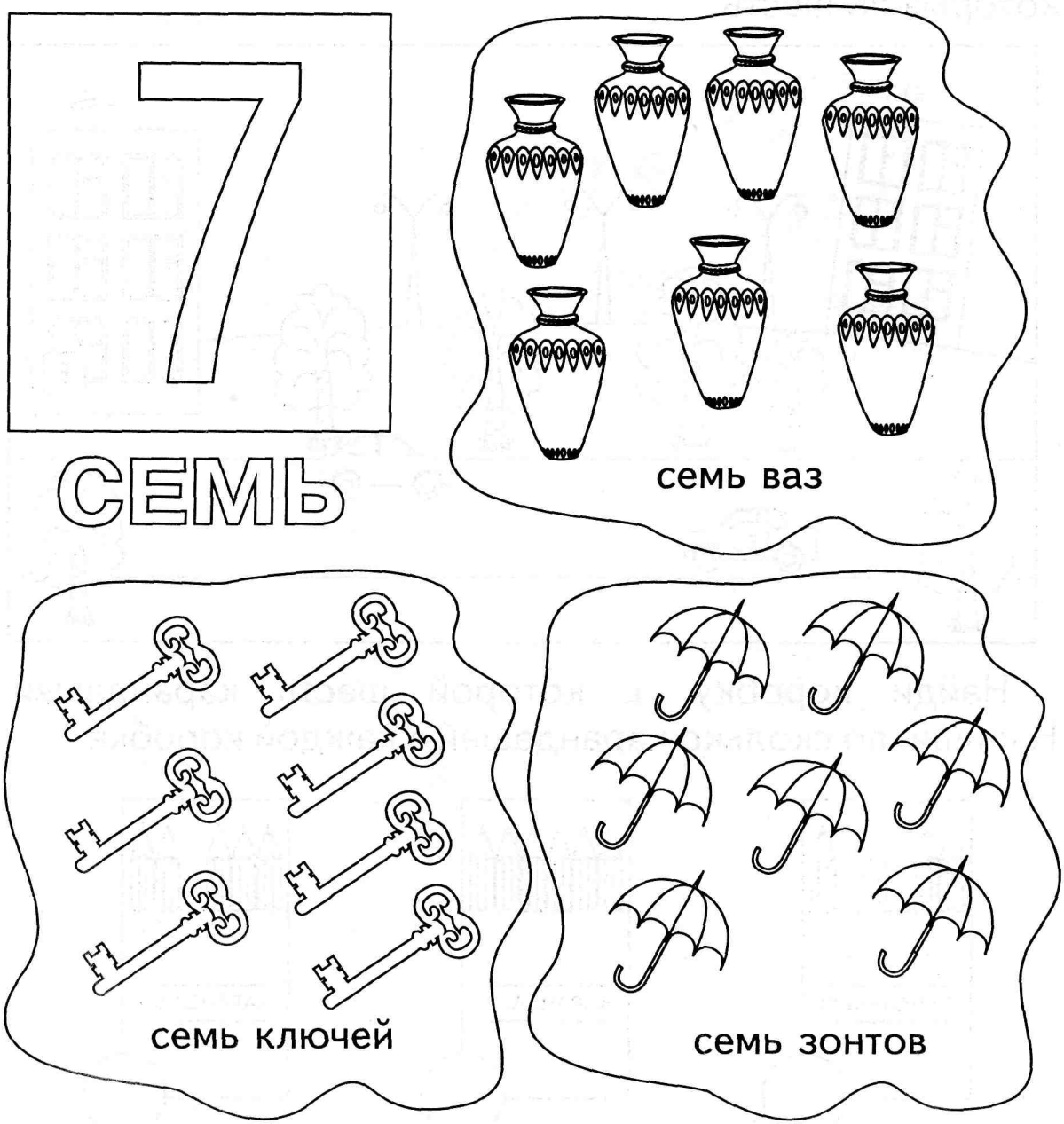

Найди на все цифры 7 и все предметы, которых по семь.

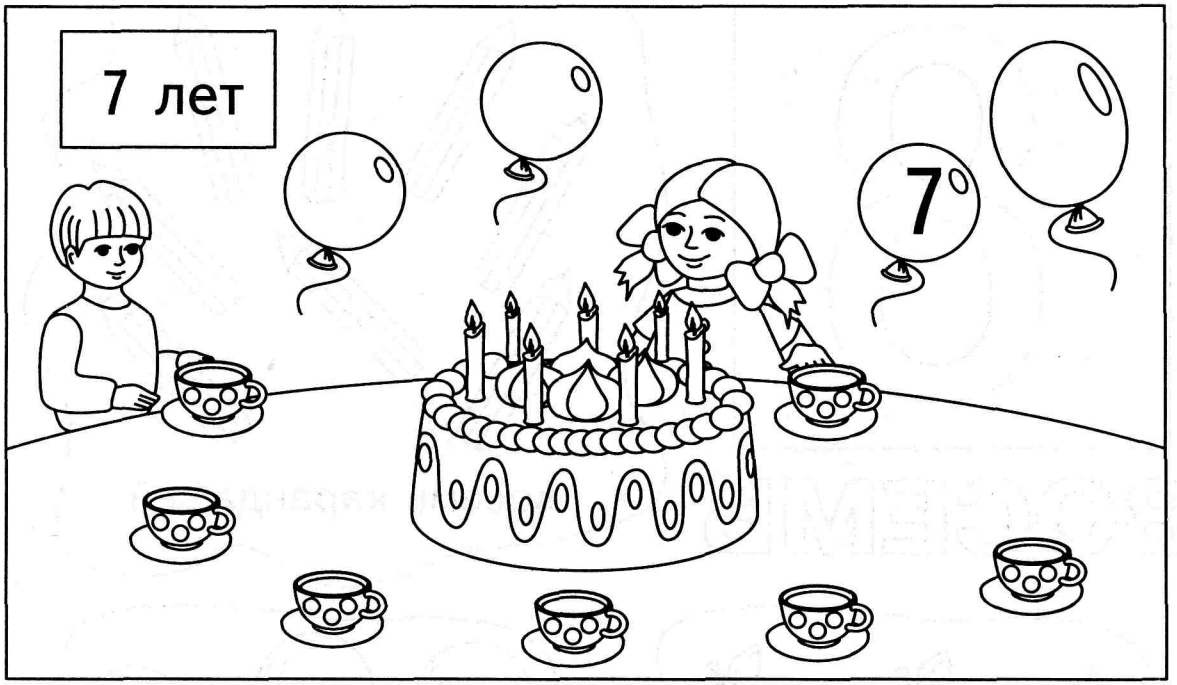

Найди ветку, на которой семь листочков. Запиши, по сколько листочков на ветках.

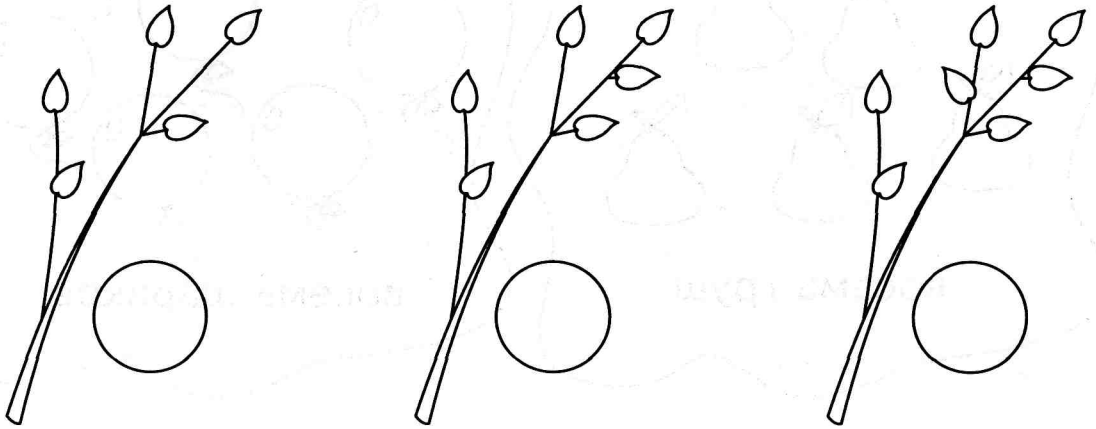

Сколько предметов в каждой группе?

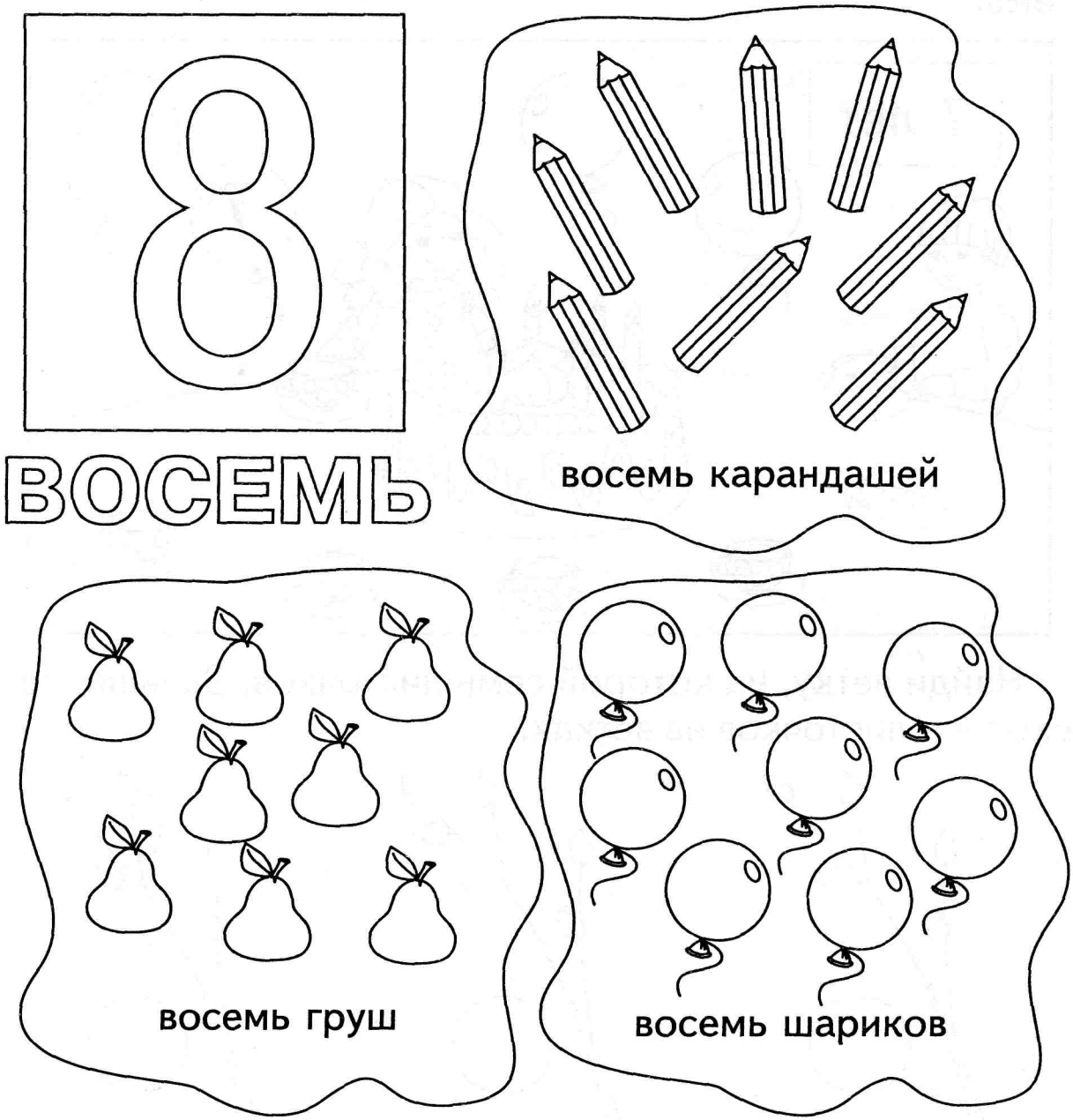

Найди на все цифры 8 и все предметы, которых по восемь.

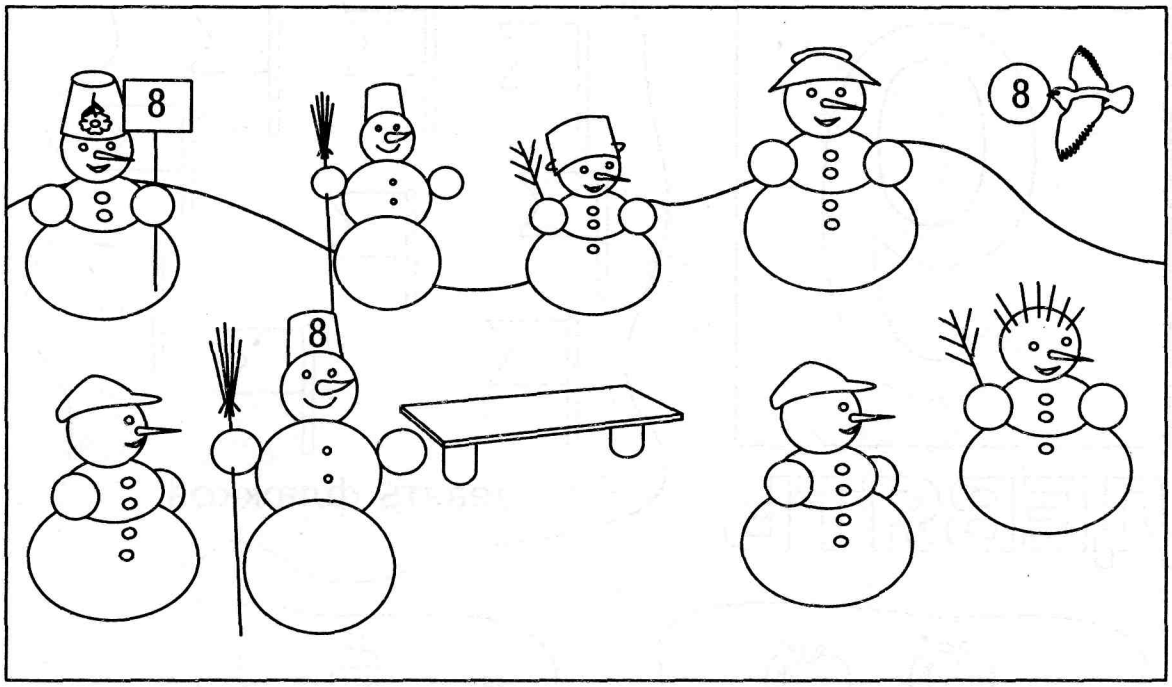

Запиши “соседей” чисел.

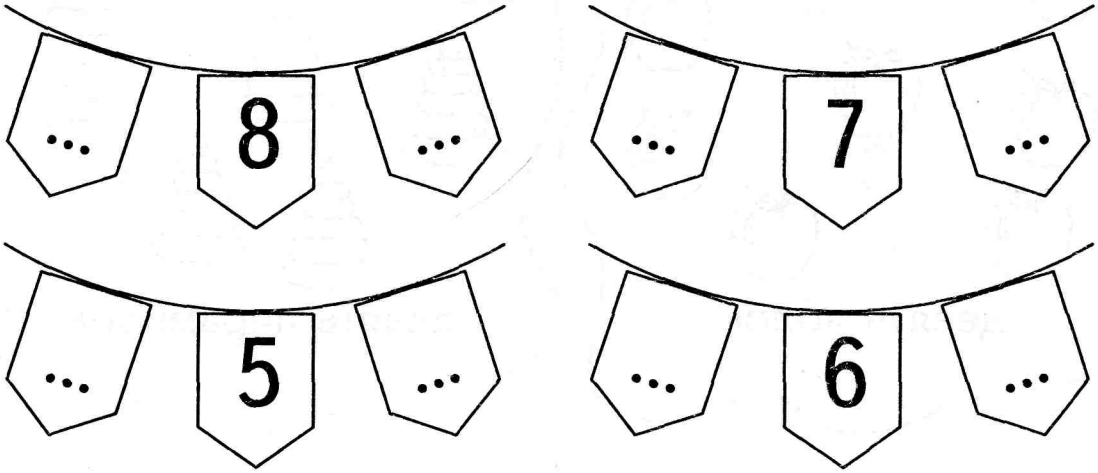

Сколько предметов в каждой группе?

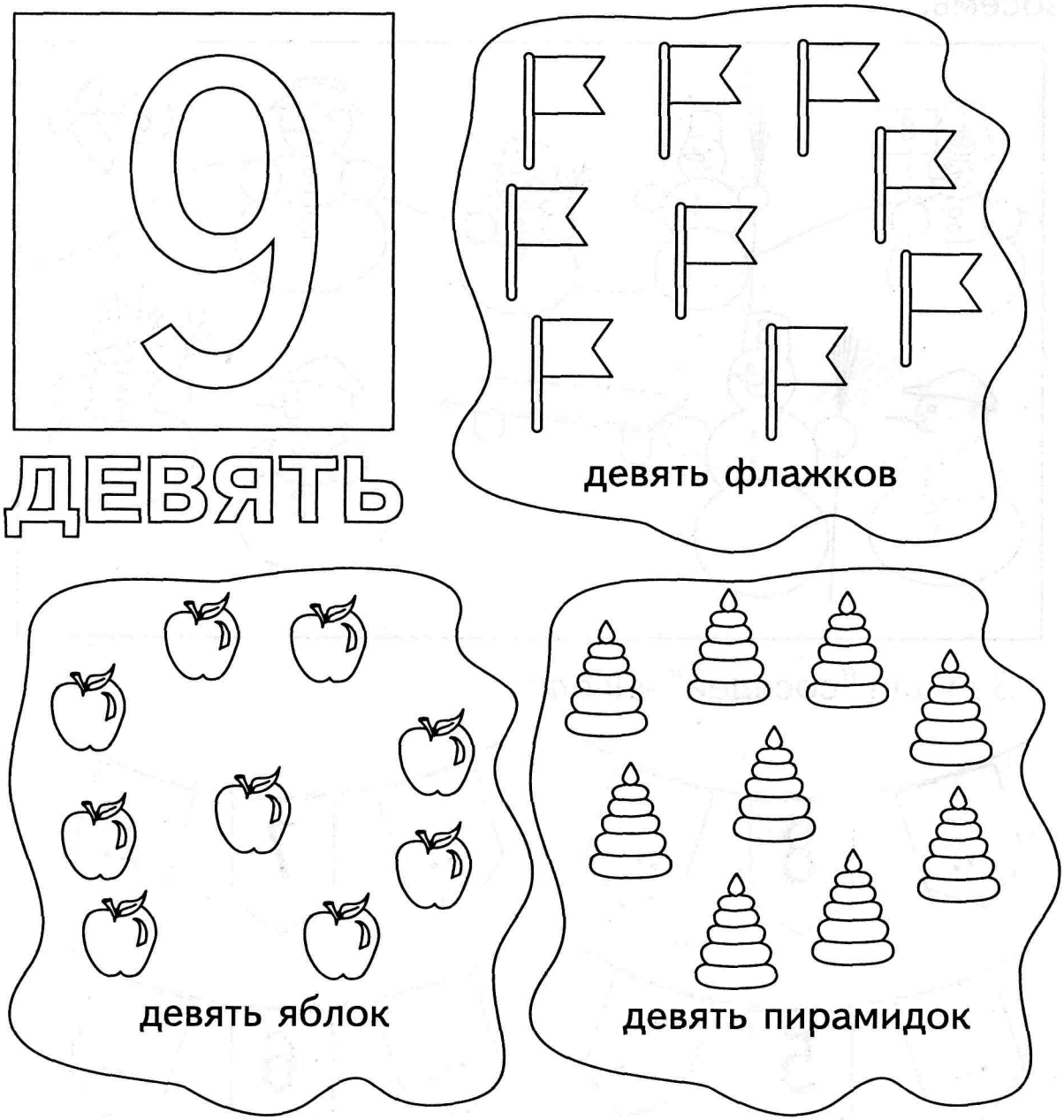

Найди на рисунке все цифры 9 и все предметы, которых по девять.

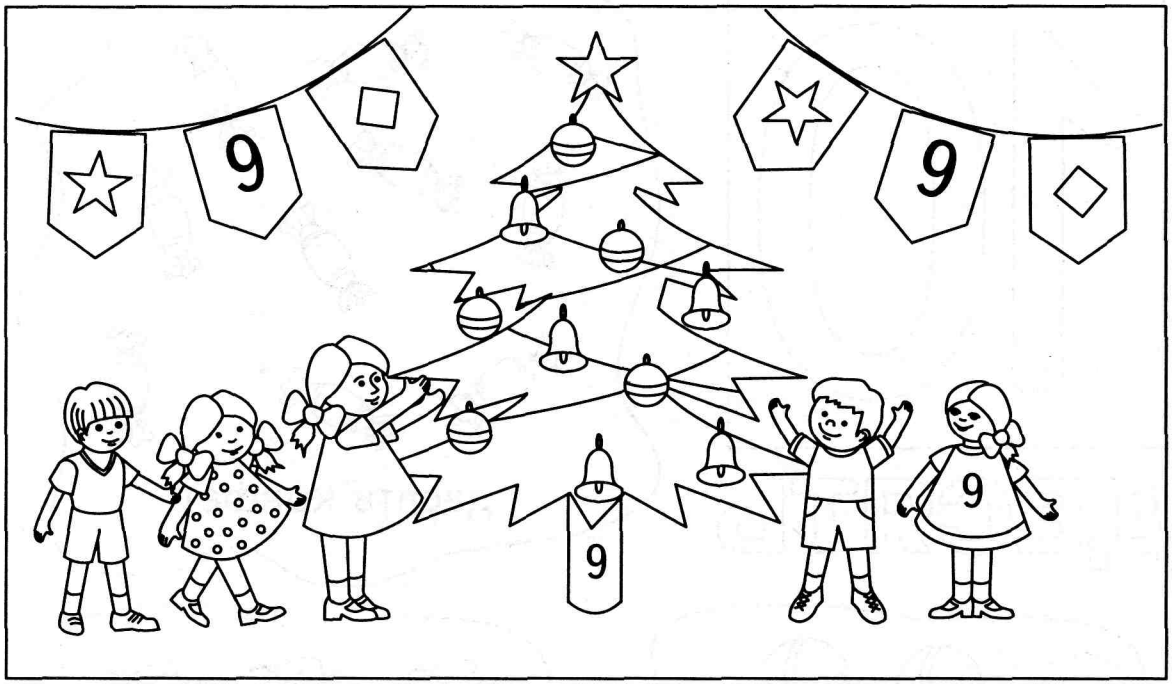

Напиши одинаковые цифры в одинаковых фигурках.

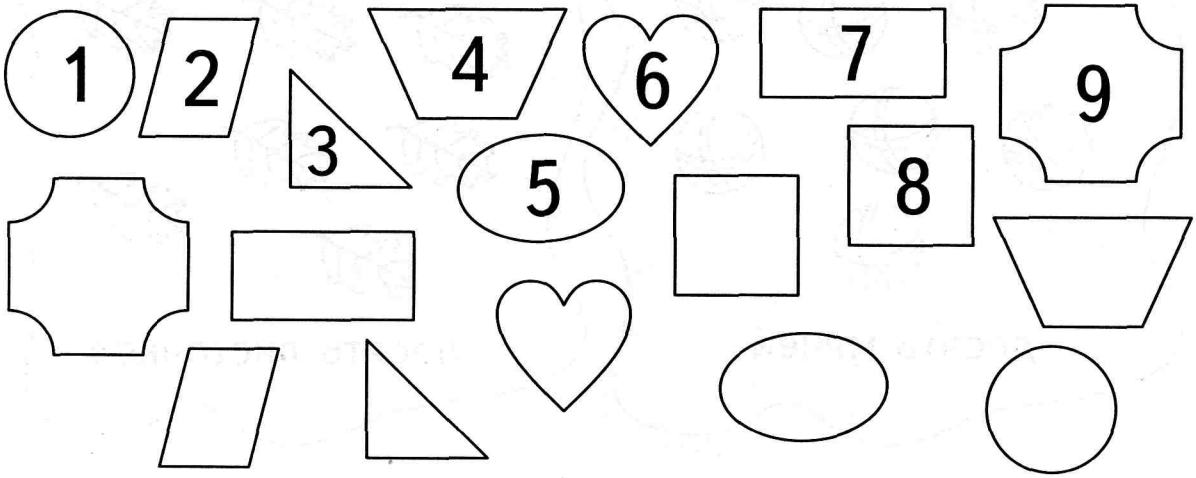

Сколько предметов в каждой группе?

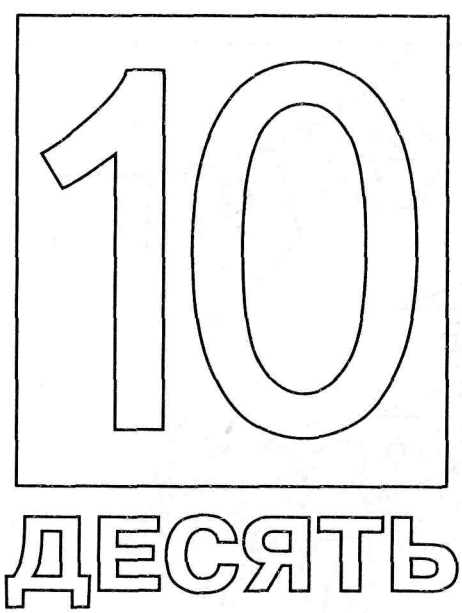

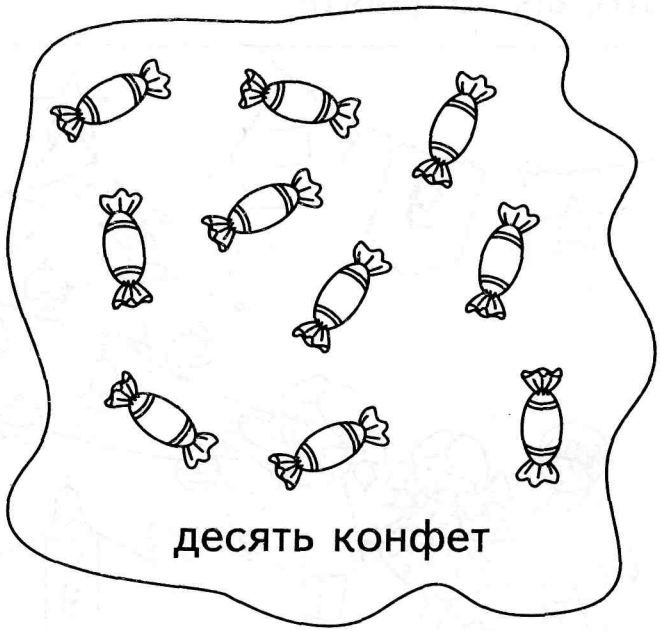

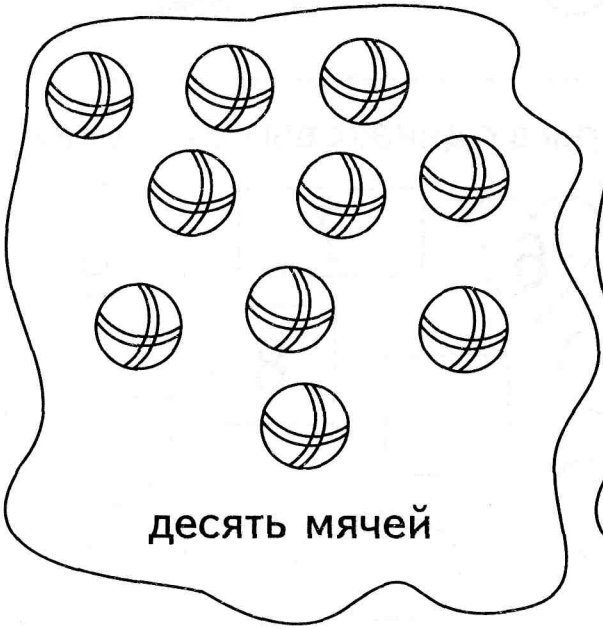

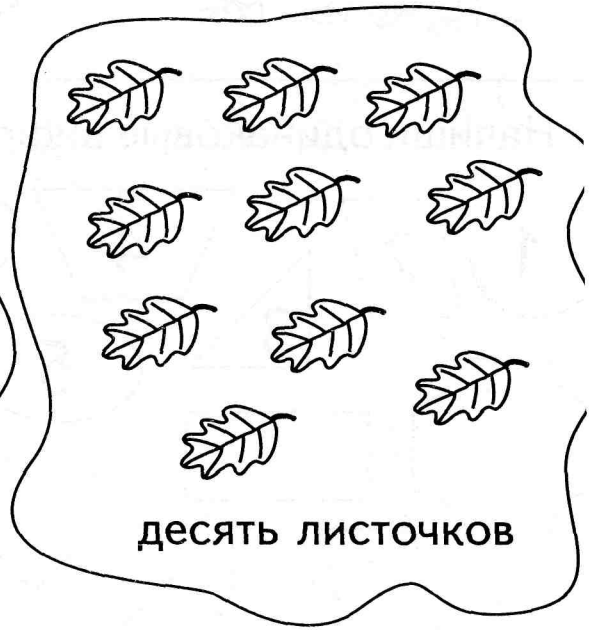

Найди на рисунке все цифры 6 и все предметы, которых по шесть.

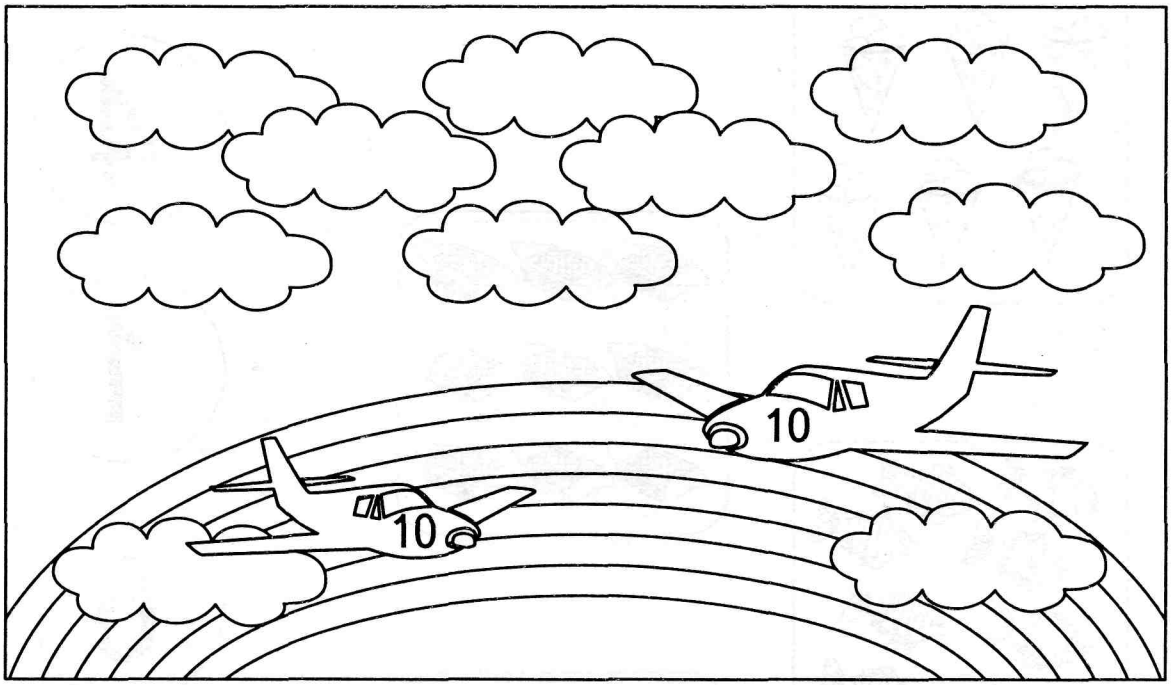

Покажи все числа от 1 до 10 по порядку.

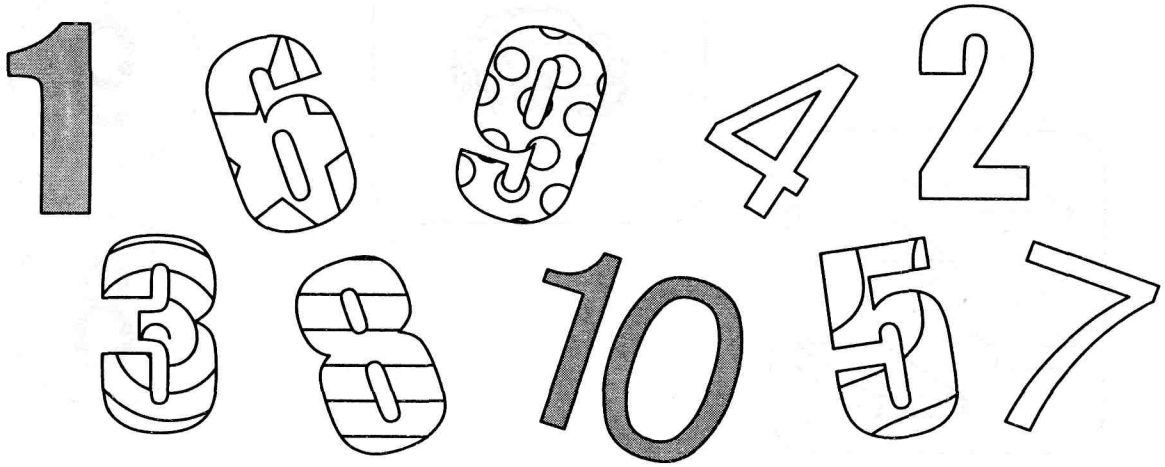

Соедини картинки линиями с нужными цифрами.

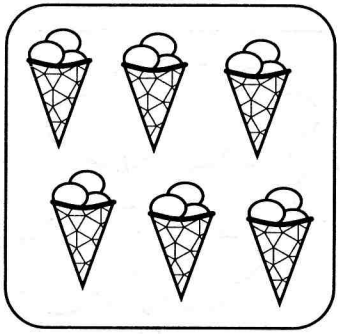

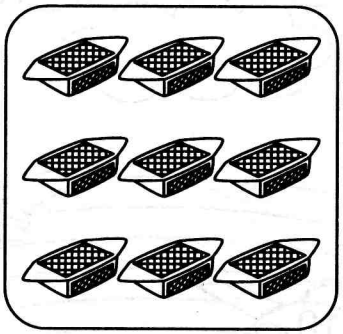

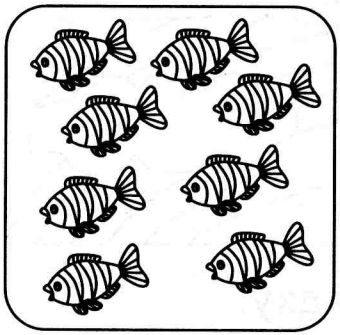

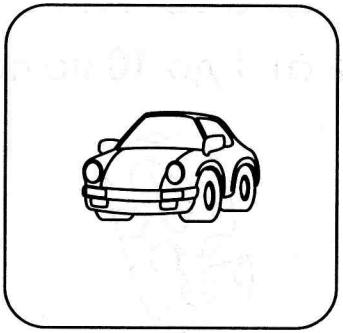

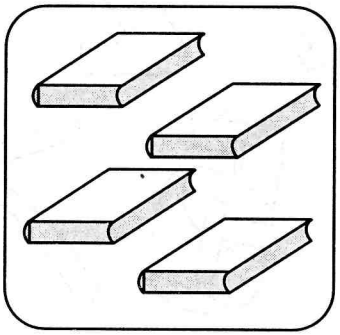

4

1

6

9

8

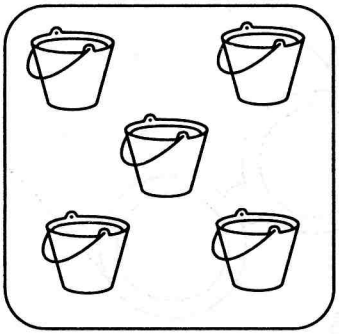

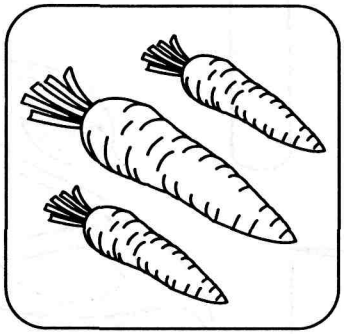

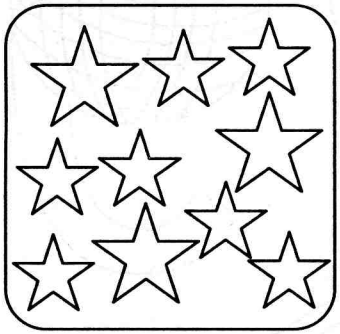

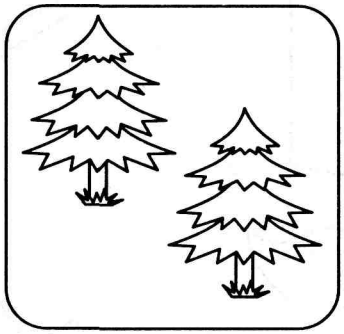

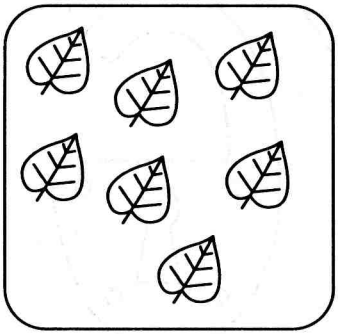

Соедини картинки линиями с нужными цифрами.

2

7

3

5

10

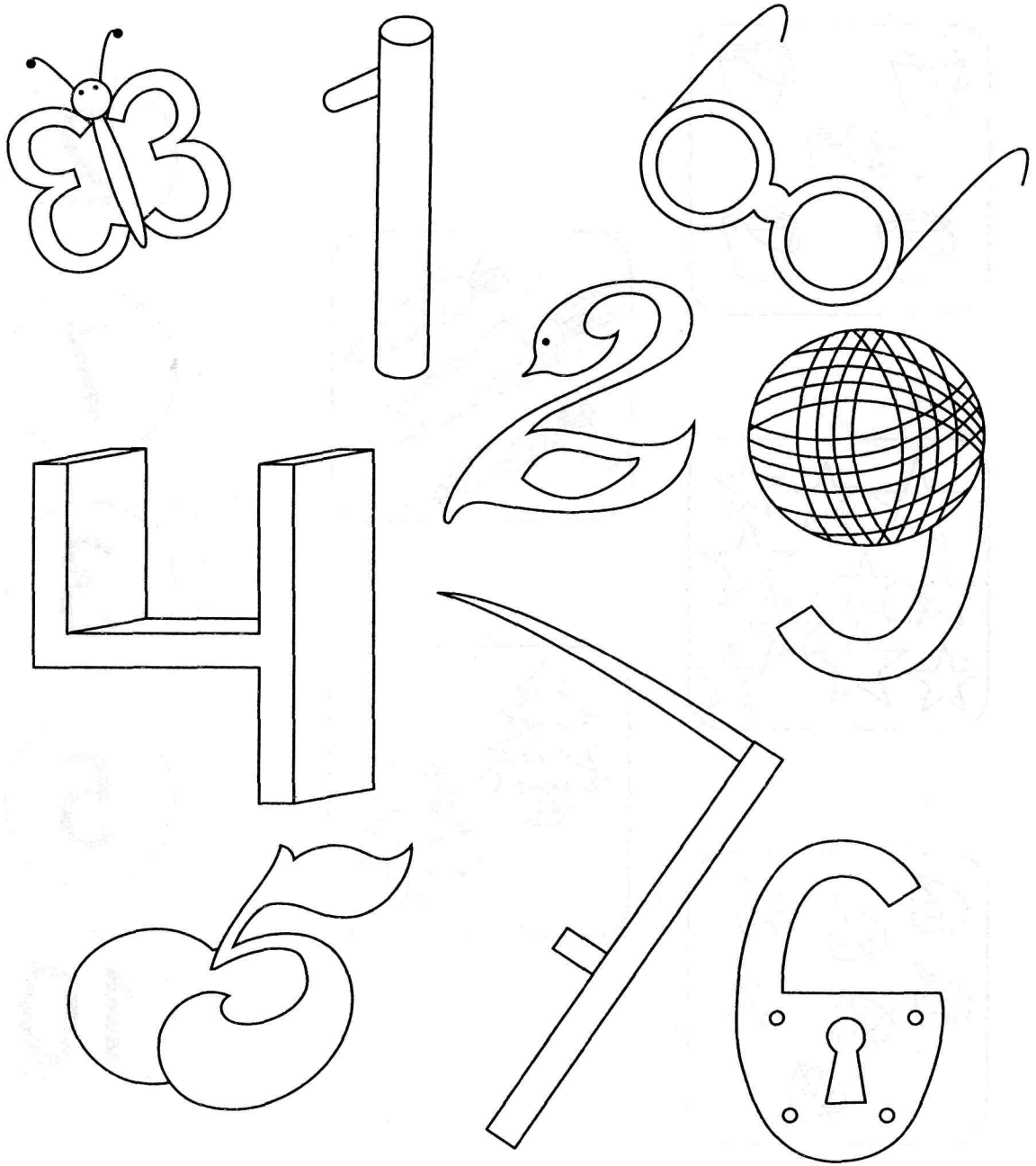

На какие цифры похожи эти предметы?

Какие цифры написаны неправильно. Напиши рядом правильно.

1		2		3	
4		5		6	
7		8		9	

Раскрась “соседей” у числа три синим цветом, у числа шесть - красным.

1	2	3	4	5	6	7	8

Раскрась “соседей” у числа два зеленым цветом, у числа пять - желтым.

1	2	3	4	5	6	7	8

Соедини точки так, чтобы получились эти цифры.

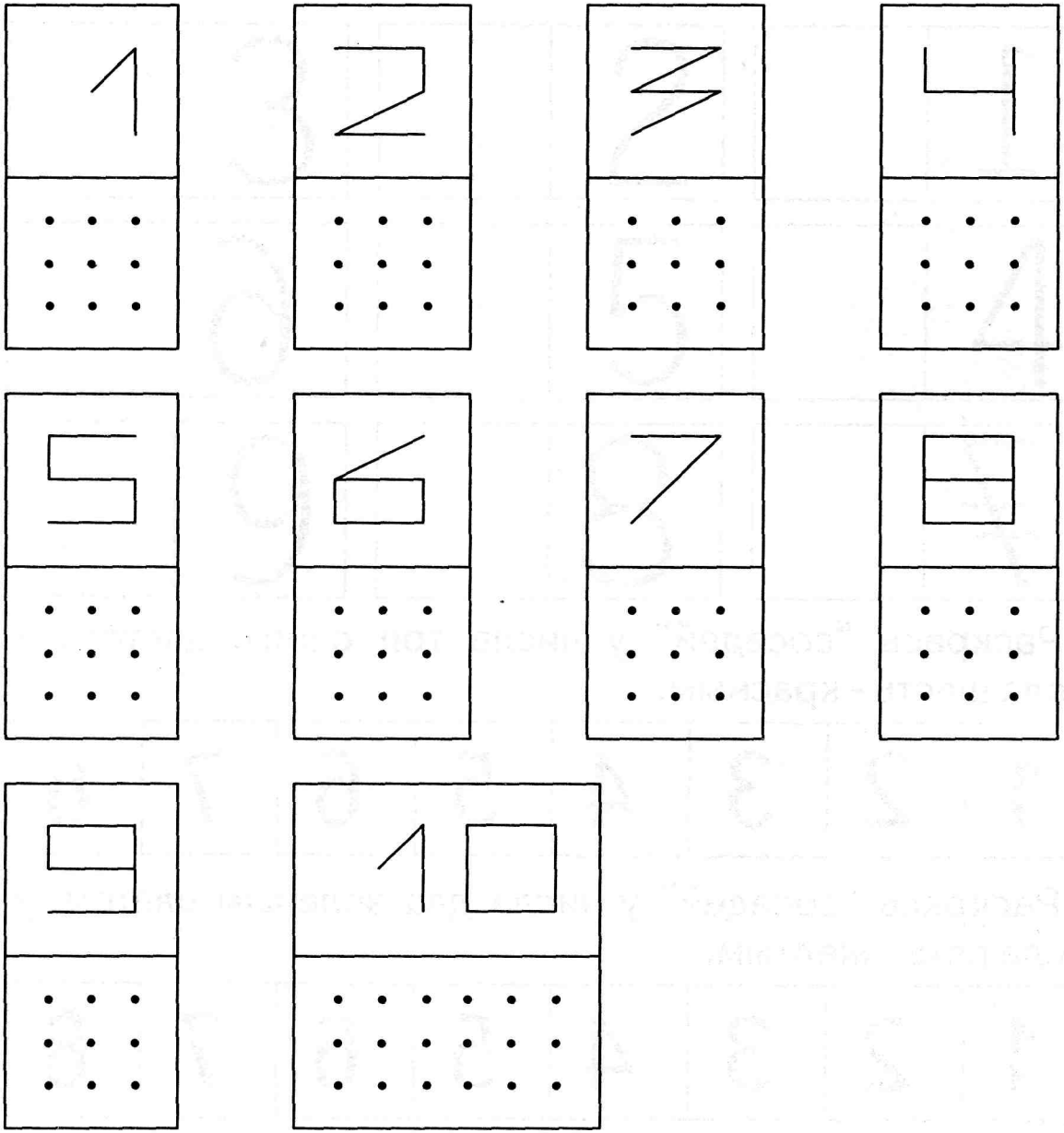

Запиши цифры от 3 до 7.

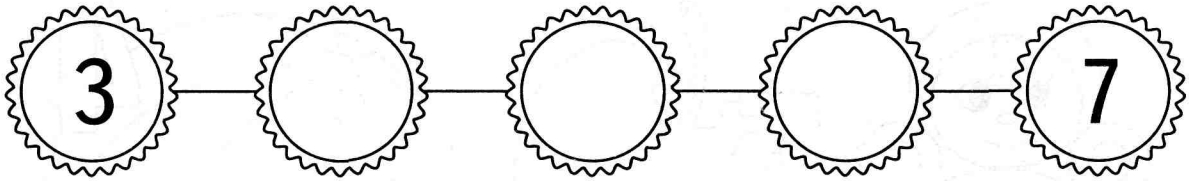

Запиши цифры от 5 до 9.

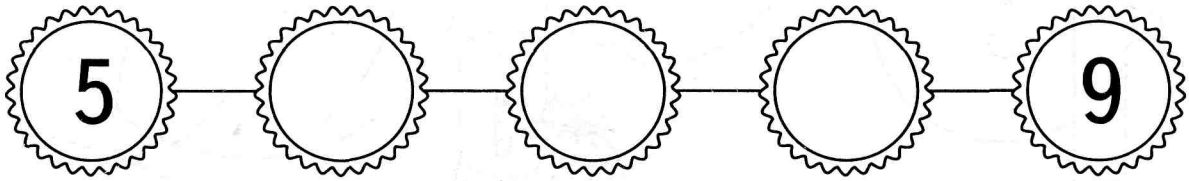

Запиши цифры от 2 до 6.

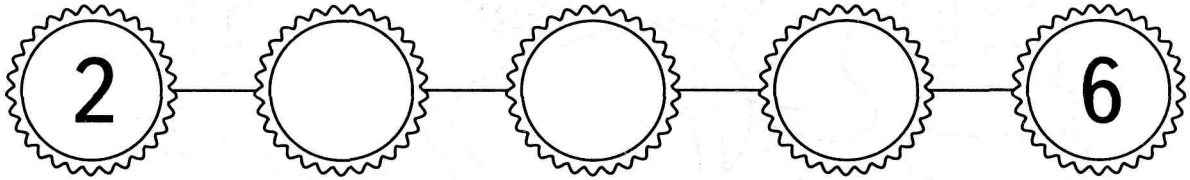

Запиши цифры от 8 до 4.

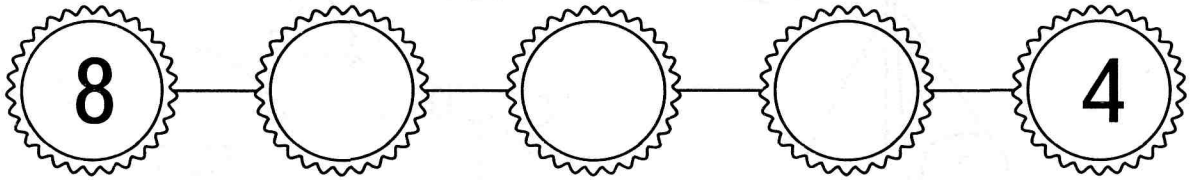

Запиши цифры от 7 до 3.

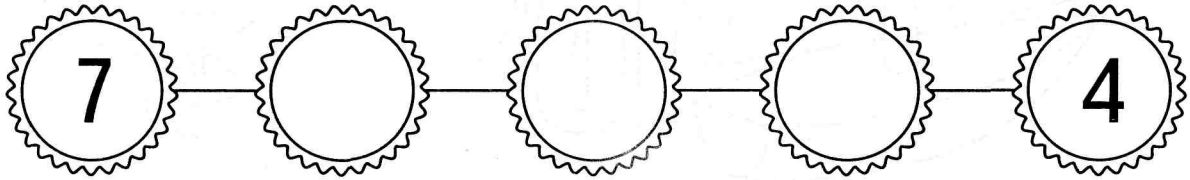

Найди и покажи только цифры.

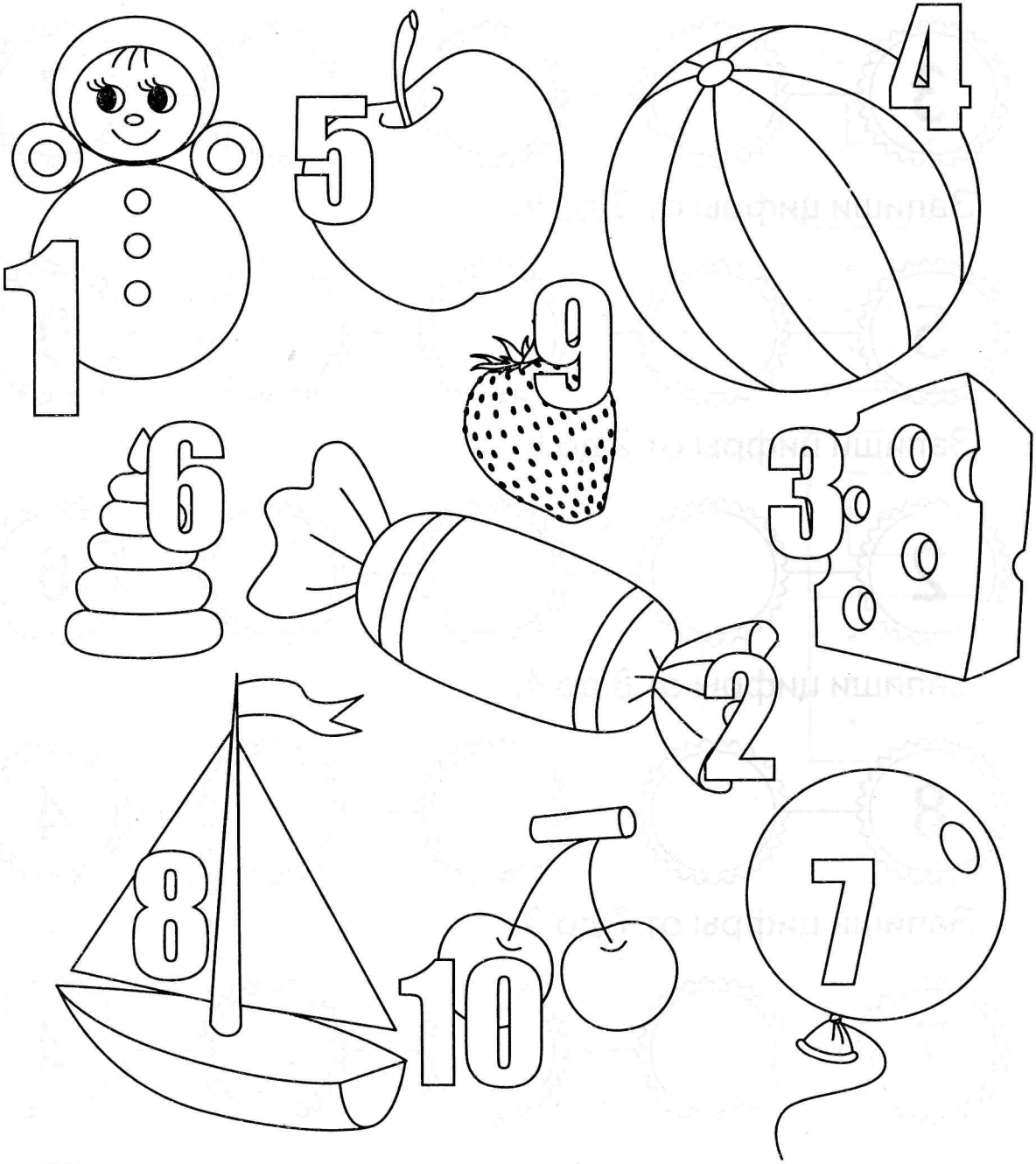

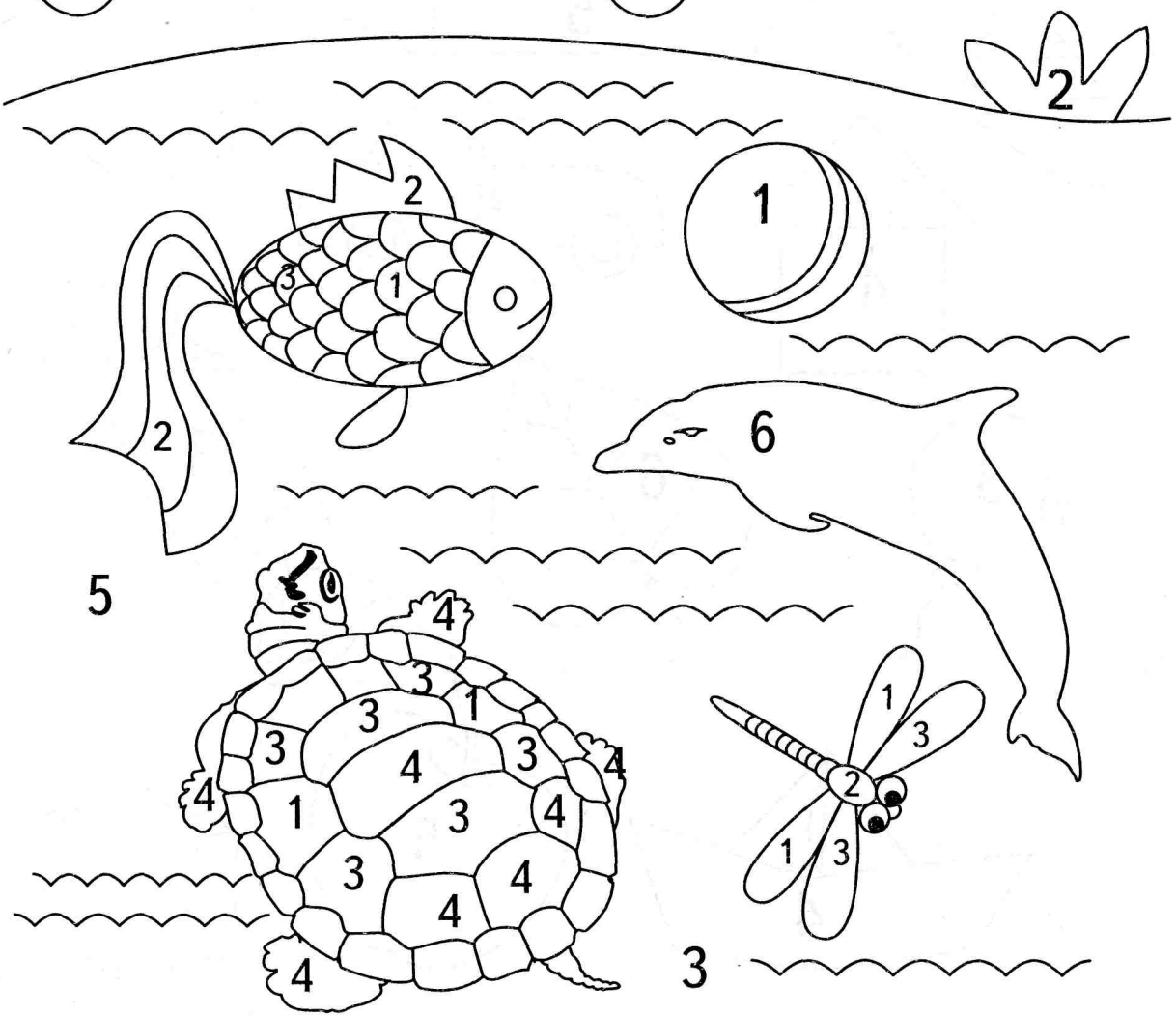

Раскрась картинку в соответствии с цифрами.

1 - красным

2 - зеленым

3 - жёлтым

4 - коричневым

5 - синим

6 - голубым

Раскрась фигурки с разными цифрами в разные цвета.

3 - красным
4 - синим
5 - жёлтым
6 - зеленым

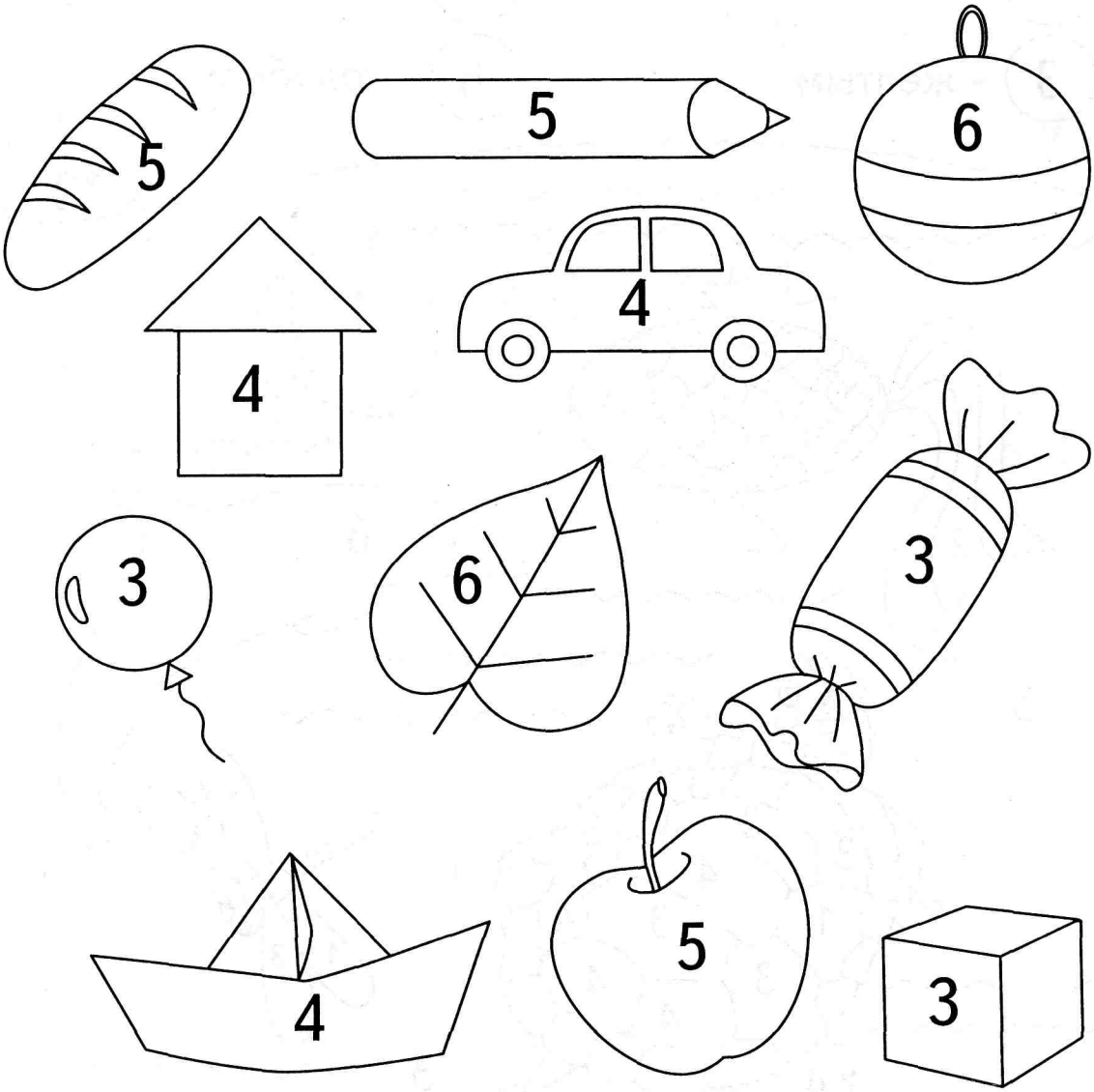

Пропиши цифры.

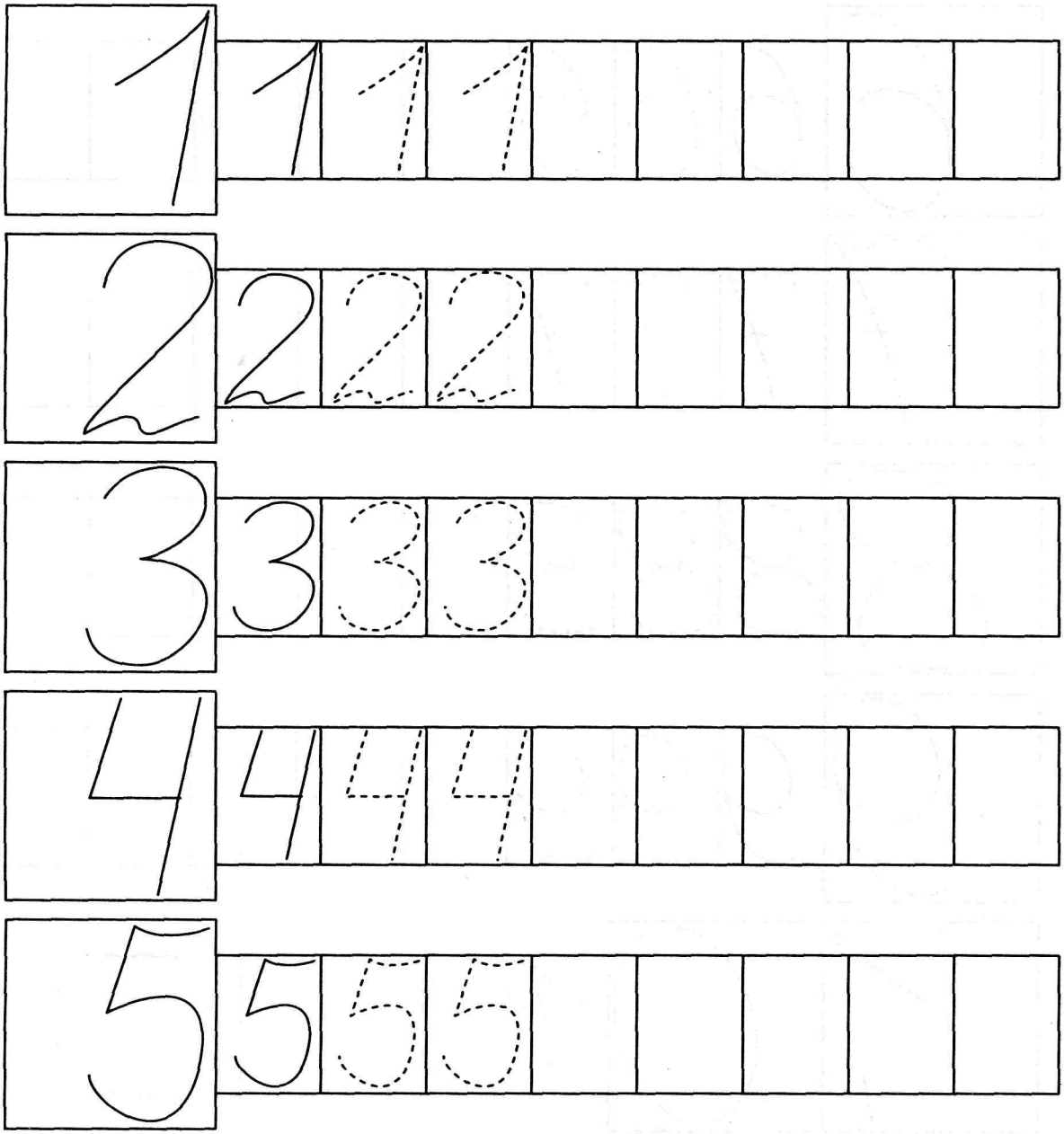

Пропиши цифры.

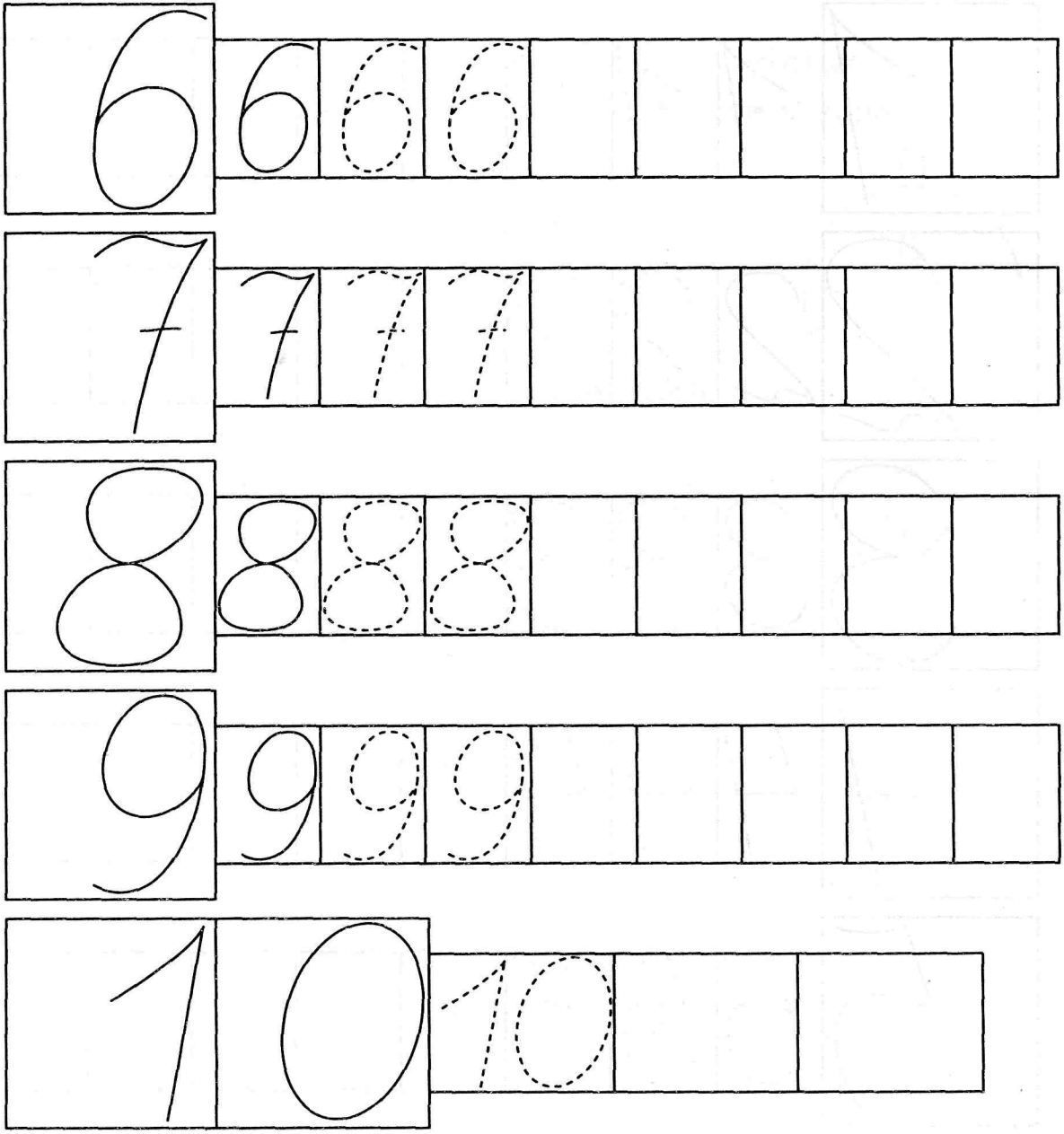

Серия «Математика»
Цифры.

ИП Бурдина С. В.
ОГРН 304434534600162
Адрес производства:
610011, Россия, г. Киров, ул. Ключевая, д. 37/2
Т/ф (8332) 55-90-40, 55-87-61, 55-89-61
E-mail: vesna_d@mail.ru www: vesnadesign.com

Тираж 5000 экз. Заказ № 798. Арт. Д-767

Цена: 12.00 руб. (шт)